| UNIDAD 1<br>Matemáticas | ADI |
|---|---|

**Nombre y apellidos:** .....

**Curso:** ..... **Fecha:** .....

## ESTRUCTURACIÓN ESPACIAL

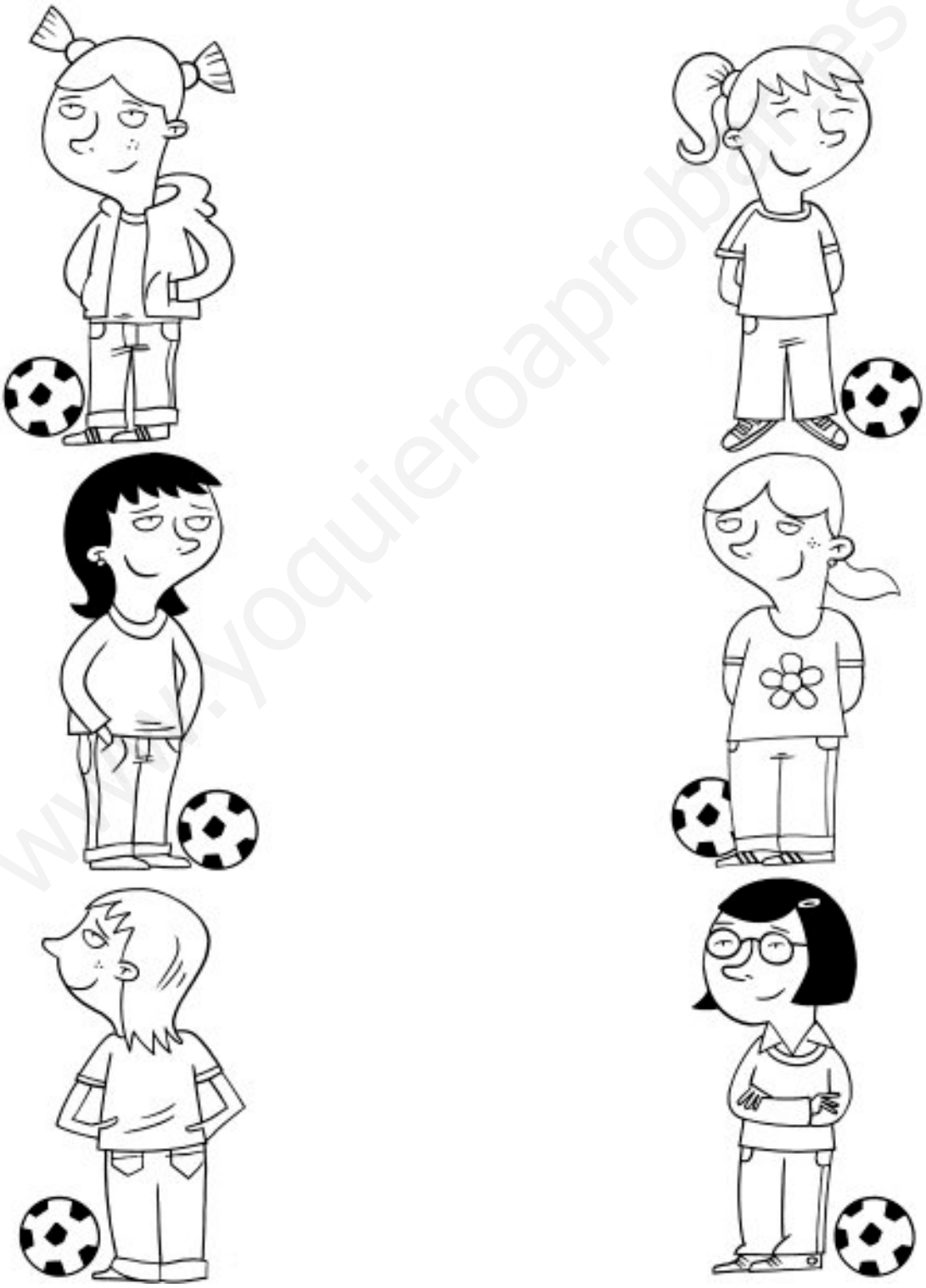

Colorea las niñas que tienen el balón a su derecha.

www.yoquieroaprobar.es

© GRUPO ANAYA, S.A., Matemáticas 3.º Educación Primaria. Material fotocopiable autorizado.

# UNIDAD 1
## Matemáticas

**ADI**

**Nombre y apellidos:** .....

**Curso:** ..... **Fecha:** .....

### OBSERVACIÓN - ATENCIÓN

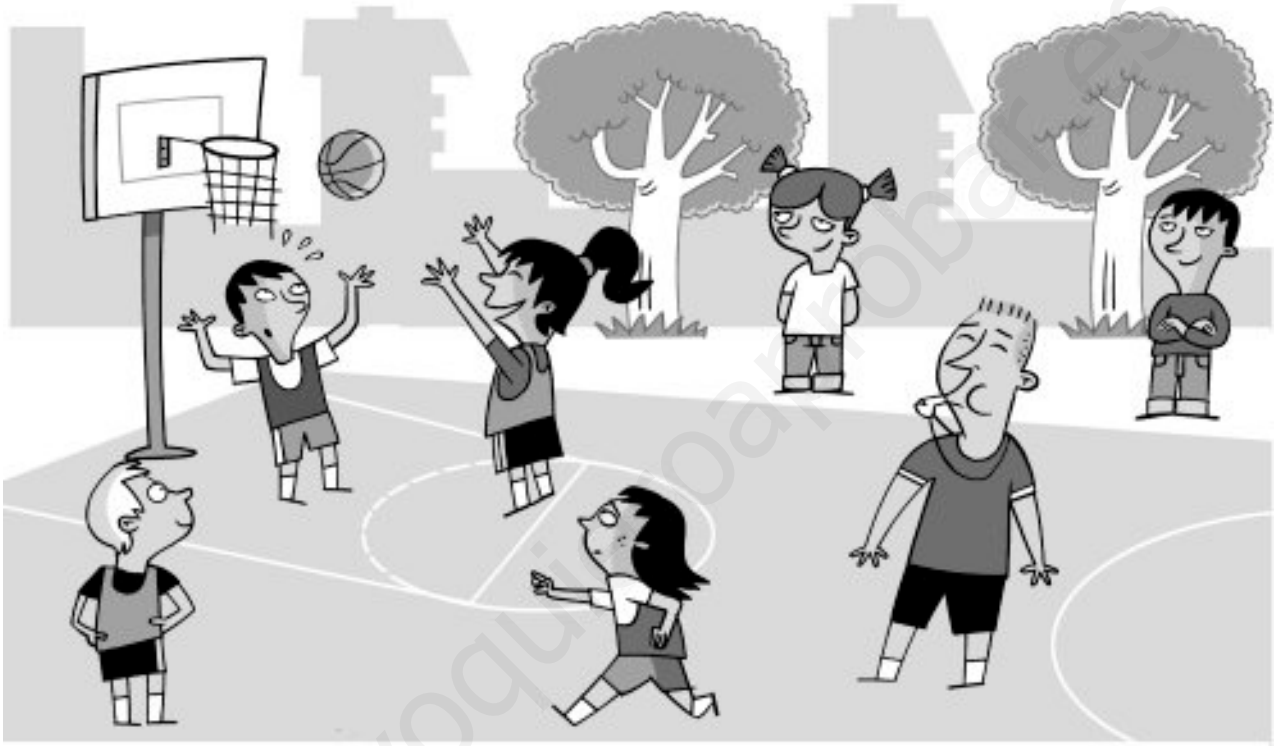

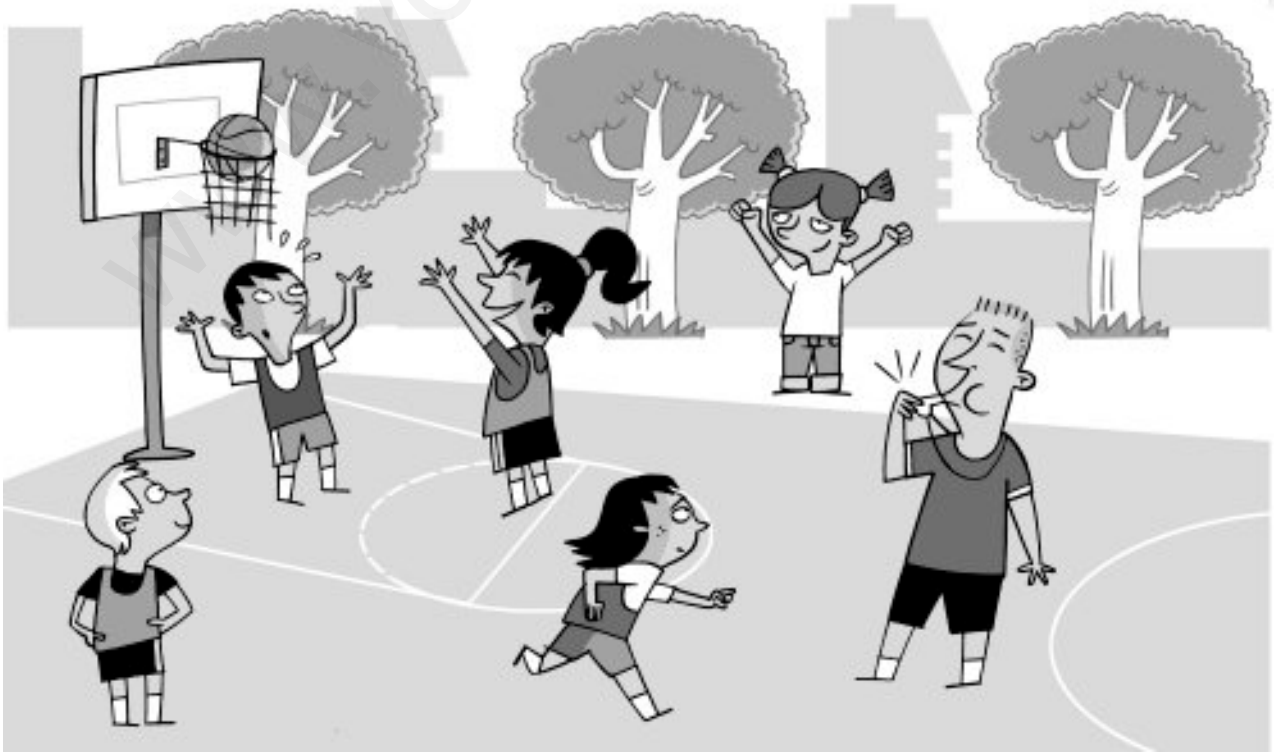

Marca las seis diferencias que hay entre estos dos dibujos:

© GRUPO ANAYA, S.A., Matemáticas 3.º Educación Primaria. Material fotocopiable autorizado.

# UNIDAD 2
## Matemáticas

**ADI**

**Nombre y apellidos:** .....

**Curso:** ..... **Fecha:** .....

### ESTRUCTURACIÓN ESPACIAL

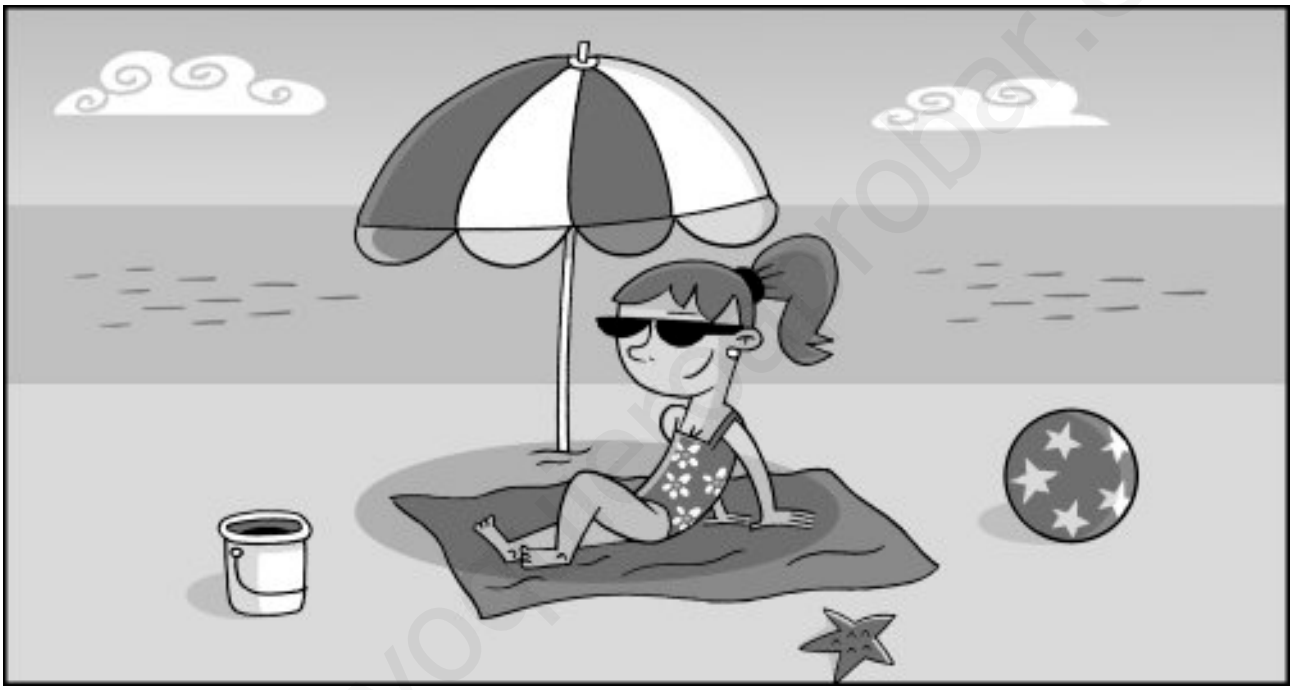

Dibuja el objeto que corresponda según la situación en la que se encuentra en relación con la niña.

A la derecha de la niña.

A la izquierda de la niña.

Delante de la niña.

Detrás de la niña.

www.yoquieroaprobar.es

© GRUPO ANAYA, S.A., Matemáticas 3.º Educación Primaria. Material fotocopiable autorizado.

# UNIDAD 2
## Matemáticas

**ADI**

**Nombre y apellidos:** .....

**Curso:** ..... **Fecha:** .....

### RAZONAMIENTO LÓGICO

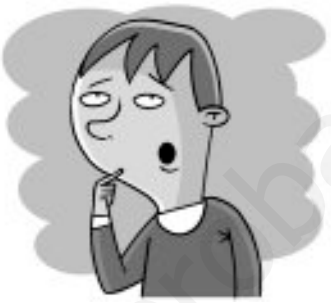

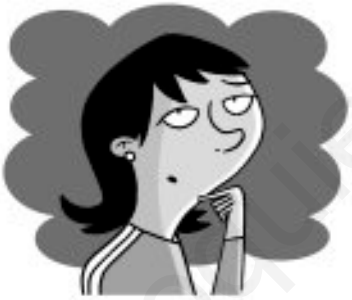

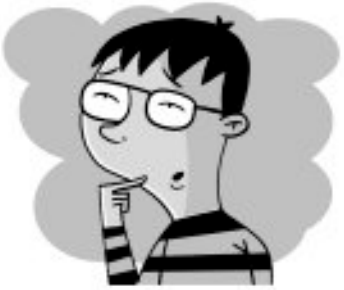

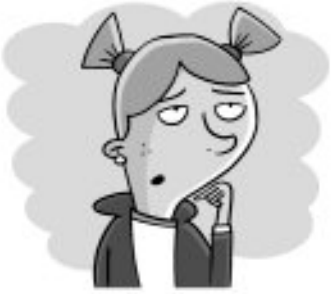

Completa los números que faltan en cada tira.

| | | | | |
|---|---|---|---|---|
| 9<br>0 | 3<br>6 | 5<br>..... | 7<br>..... | 1<br>..... |
| 9 | 9 | | | |

| | | | | |
|---|---|---|---|---|
| 5<br>5 | 2<br>8 | 9<br>..... | 4<br>..... | .....<br>3 |
| 10 | | | | |

| | | | | |
|---|---|---|---|---|
| 8<br>5 | 4<br>9 | 6<br>..... | .....<br>10 | 2<br>..... |
| | | 13 | | |

| | | | | |
|---|---|---|---|---|
| 10<br>..... | 6<br>..... | 11<br>..... | .....<br>7 | 2<br>..... |
| 15 | | | | |

www.yoquieroaprobar.es

© GRUPO ANAYA, S.A., Matemáticas 3.º Educación Primaria. Material fotocopiable autorizado.

# UNIDAD 3
## Matemáticas

**ADI**

**Nombre y apellidos:** .....

**Curso:** ..... **Fecha:** .....

### ESTRUCTURACIÓN TEMPORAL - SECUENCIACIÓN LÓGICA

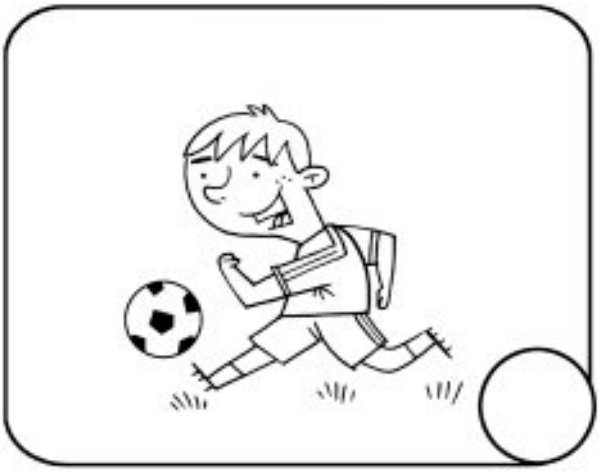

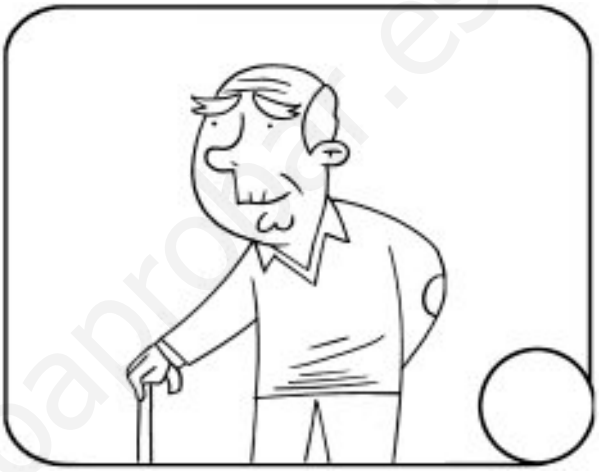

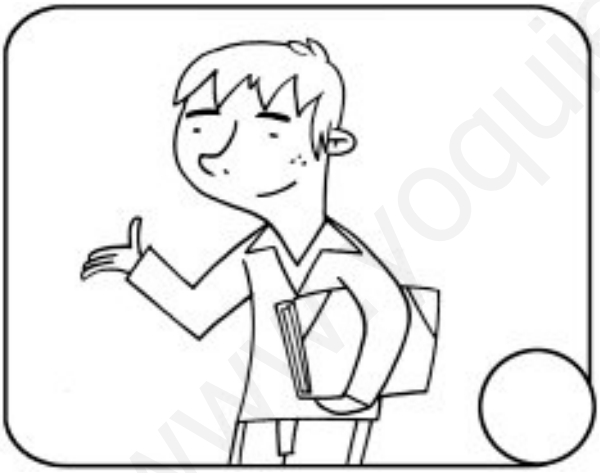

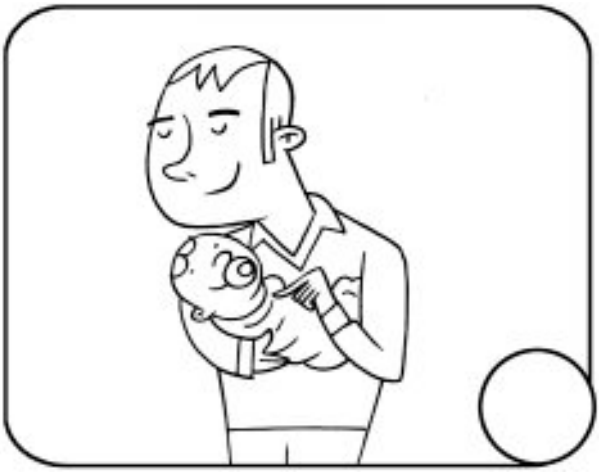

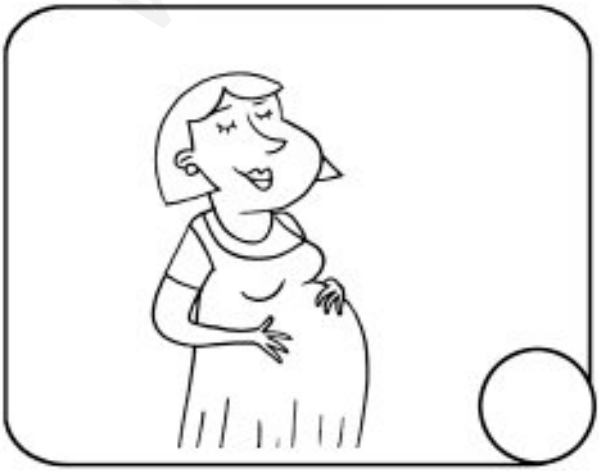

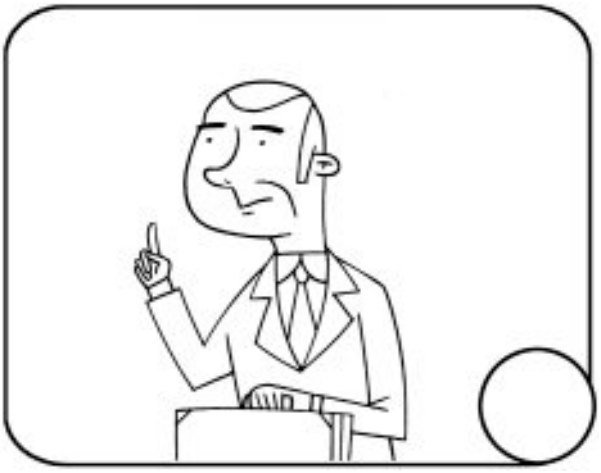

Colorea las viñetas y numéralas para ordenar la historia.

www.yoquieroaprobar.es

© GRUPO ANAYA, S.A., Matemáticas 3.º Educación Primaria. Material fotocopiable autorizado.

# UNIDAD 3
## Matemáticas

**ADI**

**Nombre y apellidos:** .....

**Curso:** ..... **Fecha:** .....

### PENSAMIENTO LÓGICO

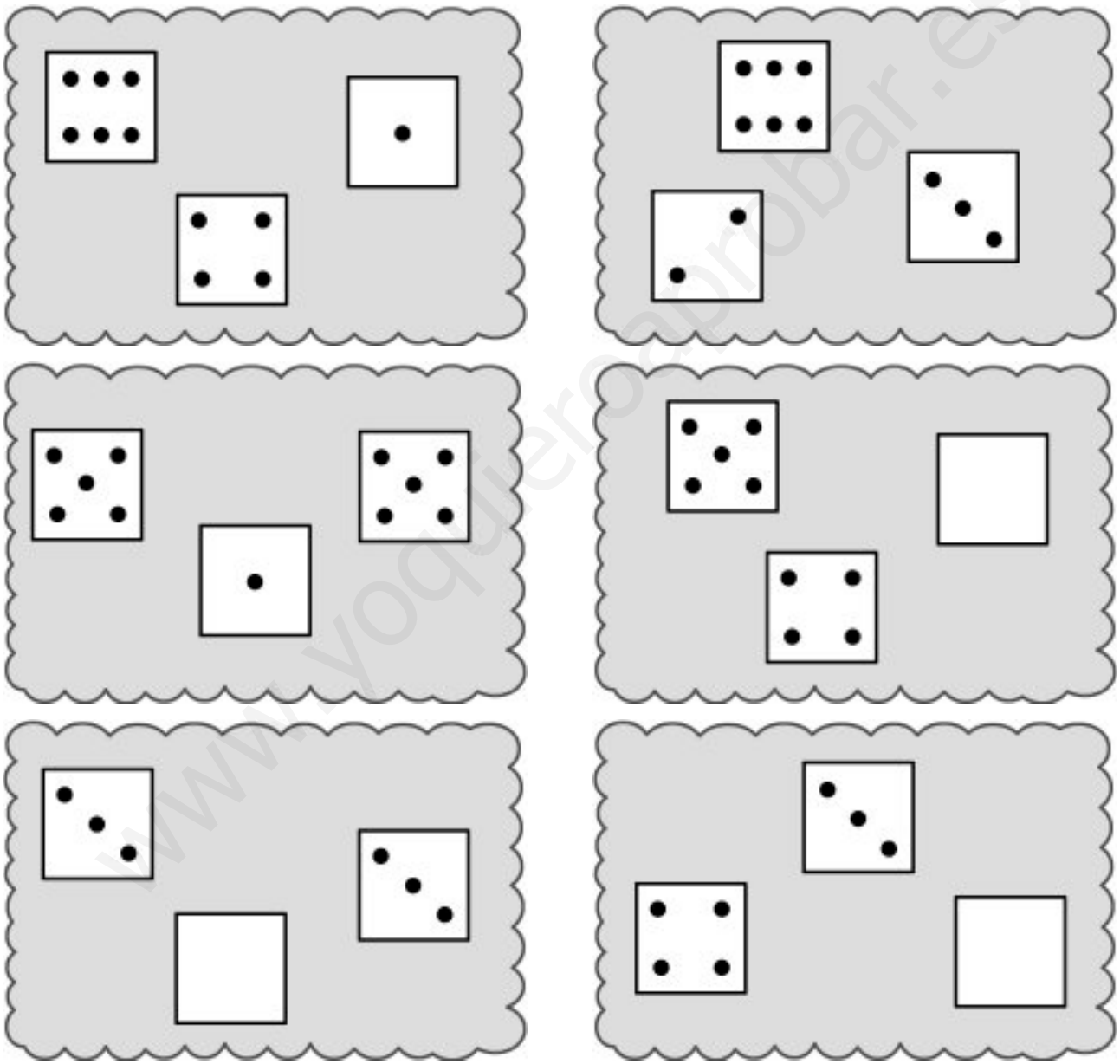

Dibuja las puntuaciones de los cuadrados que están vacíos.

Explica cómo lo has hecho.

.....

.....

www.yoquieroaprobar.es

© GRUPO ANAYA, S.A., Matemáticas 3.º Educación Primaria. Material fotocopiable autorizado.

# UNIDAD 4
## Matemáticas

**ADI**

**Nombre y apellidos:** .....

**Curso:** ..... **Fecha:** .....

### ESTRUCTURACIÓN ESPACIAL

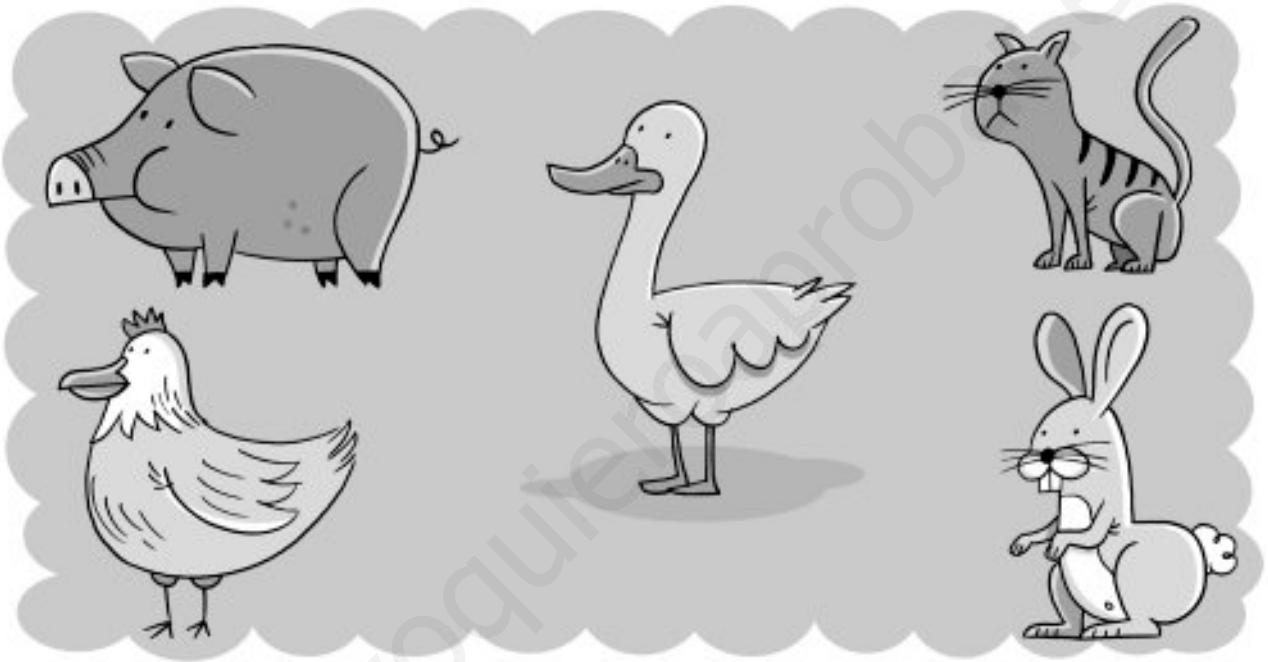

Dibuja en cada recuadro la figura que corresponda según su situación en relación con el pato.

Dibuja el animal que está detrás del pato, a su izquierda.

Dibuja el animal que está delante del pato, a su derecha.

www.yoquieroaprobar.es

© GRUPO ANAYA, S.A., Matemáticas 3.º Educación Primaria. Material fotocopiable autorizado.

# UNIDAD 4
## Matemáticas

**ADI**

**Nombre y apellidos:** .....

**Curso:** ..... **Fecha:** .....

### CREATIVIDAD

Observa, inventa y completa.

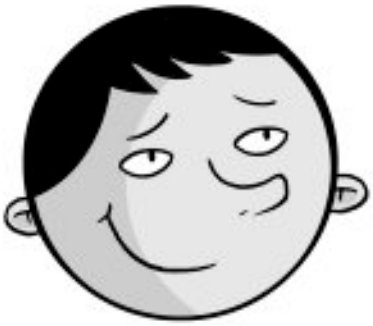

NIÑO

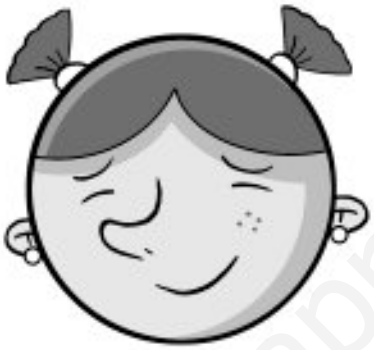

NIÑA

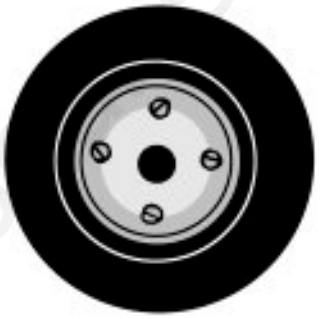

RUEDA

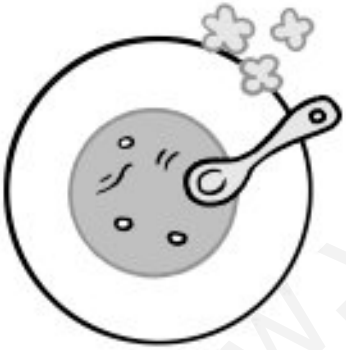

PLATO DE SOPA

BALÓN

RELOJ

© GRUPO ANAYA, S.A., Matemáticas 3.º Educación Primaria. Material fotocopiable autorizado.

www.yoquieroaprobar.es

# UNIDAD 5
## Matemáticas

**ADI**

**Nombre y apellidos:** .....

**Curso:** ..... **Fecha:** .....

### OBSERVACIÓN - ATENCIÓN - ESTRUCTURACIÓN ESPACIAL

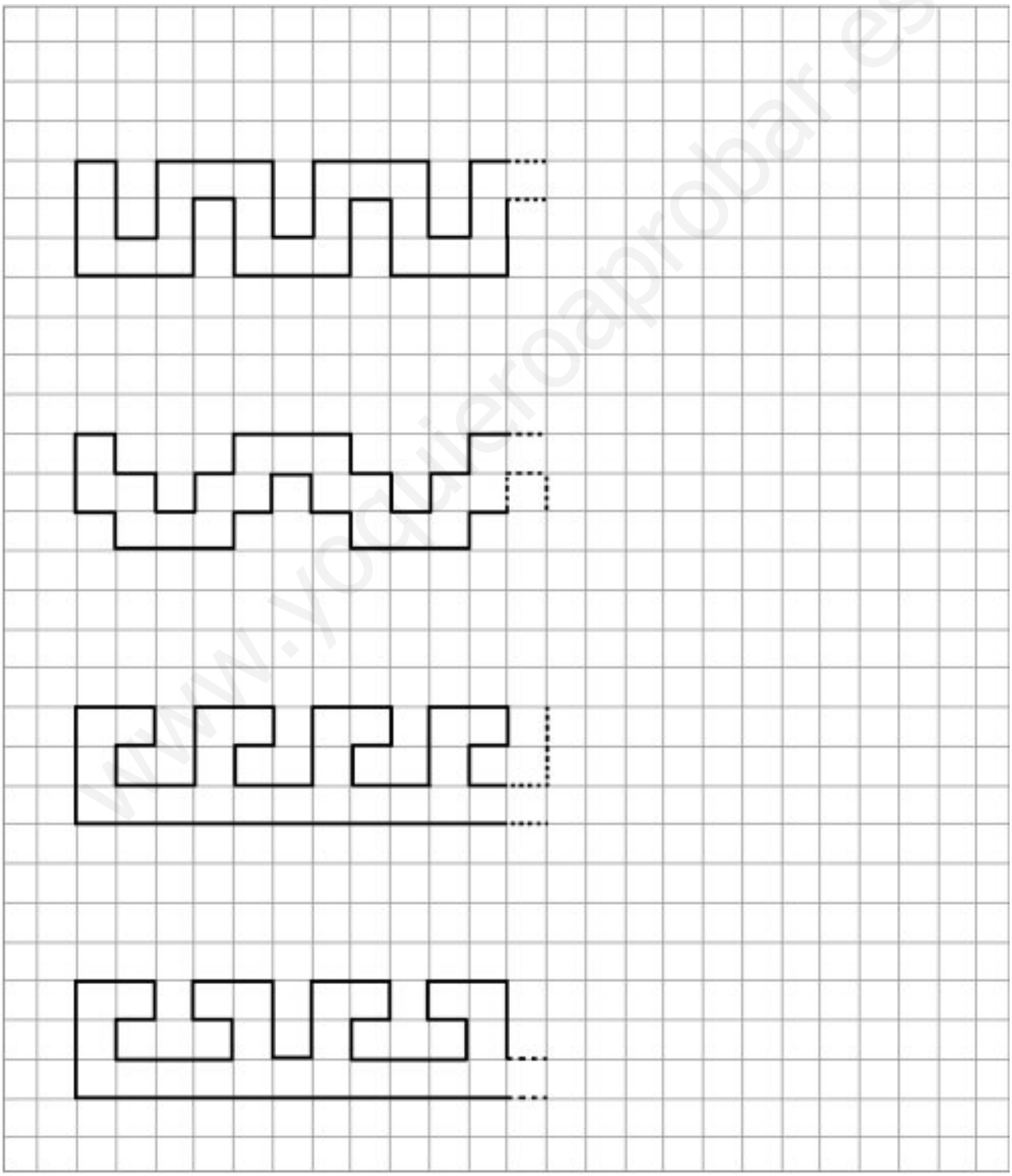

Continúa cada cenefa hasta el final y, después, coloréala.

www.yoquieroaprobar.es

© GRUPO ANAYA, S.A., Matemáticas 3.º Educación Primaria. Material fotocopiable autorizado.

# UNIDAD 5
## Matemáticas

**ADI**

**Nombre y apellidos:** .....

**Curso:** ..... **Fecha:** .....

### OBSERVACIÓN - ATENCIÓN - PERCEPCIÓN

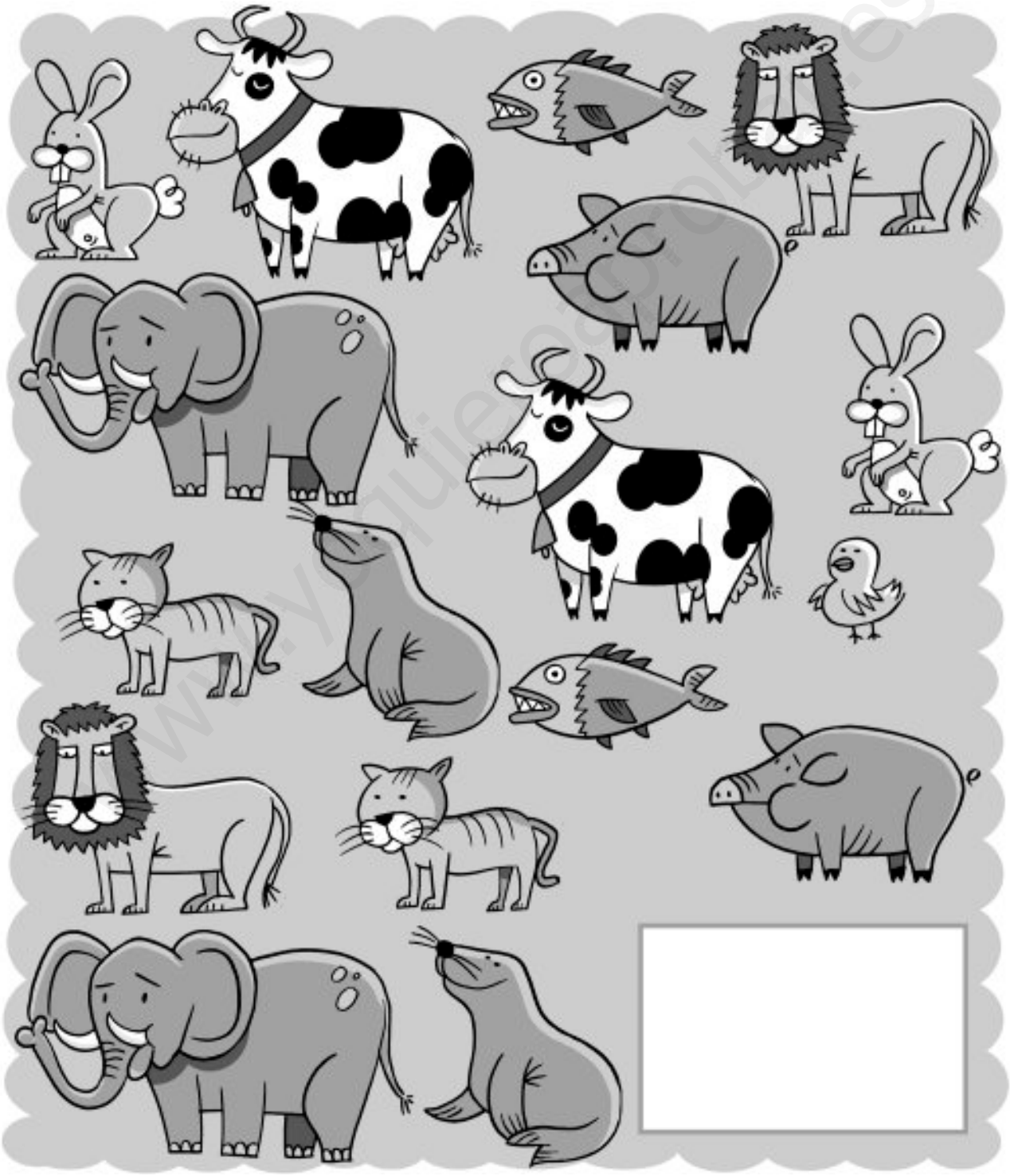

Busca el animal que no tiene pareja y dibújalo en el cuadro vacío.

© GRUPO ANAYA, S.A., Matemáticas 3.º Educación Primaria. Material fotocopiable autorizado.

# UNIDAD 6
## Matemáticas

**ADI**

**Nombre y apellidos:** .....

**Curso:** ..... **Fecha:** .....

### ESTRUCTURACIÓN TEMPORAL

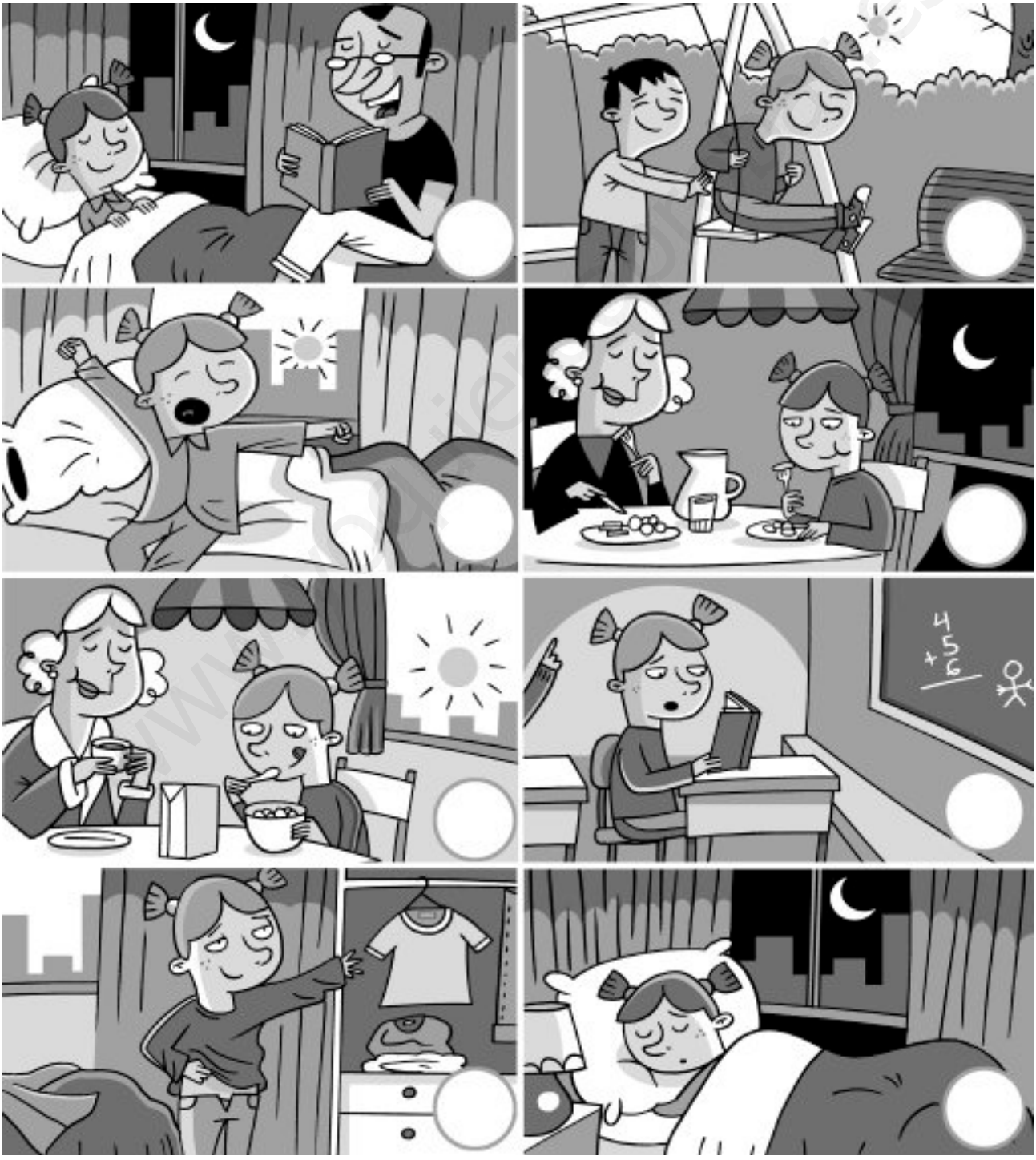

Numera las viñetas para ordenar la historia.

© GRUPO ANAYA, S.A., Matemáticas 3.º Educación Primaria. Material fotocopiable autorizado.

# UNIDAD 6
## Matemáticas

**ADI**

**Nombre y apellidos:** .....

**Curso:** ..... **Fecha:** .....

### PENSAMIENTO LÓGICO

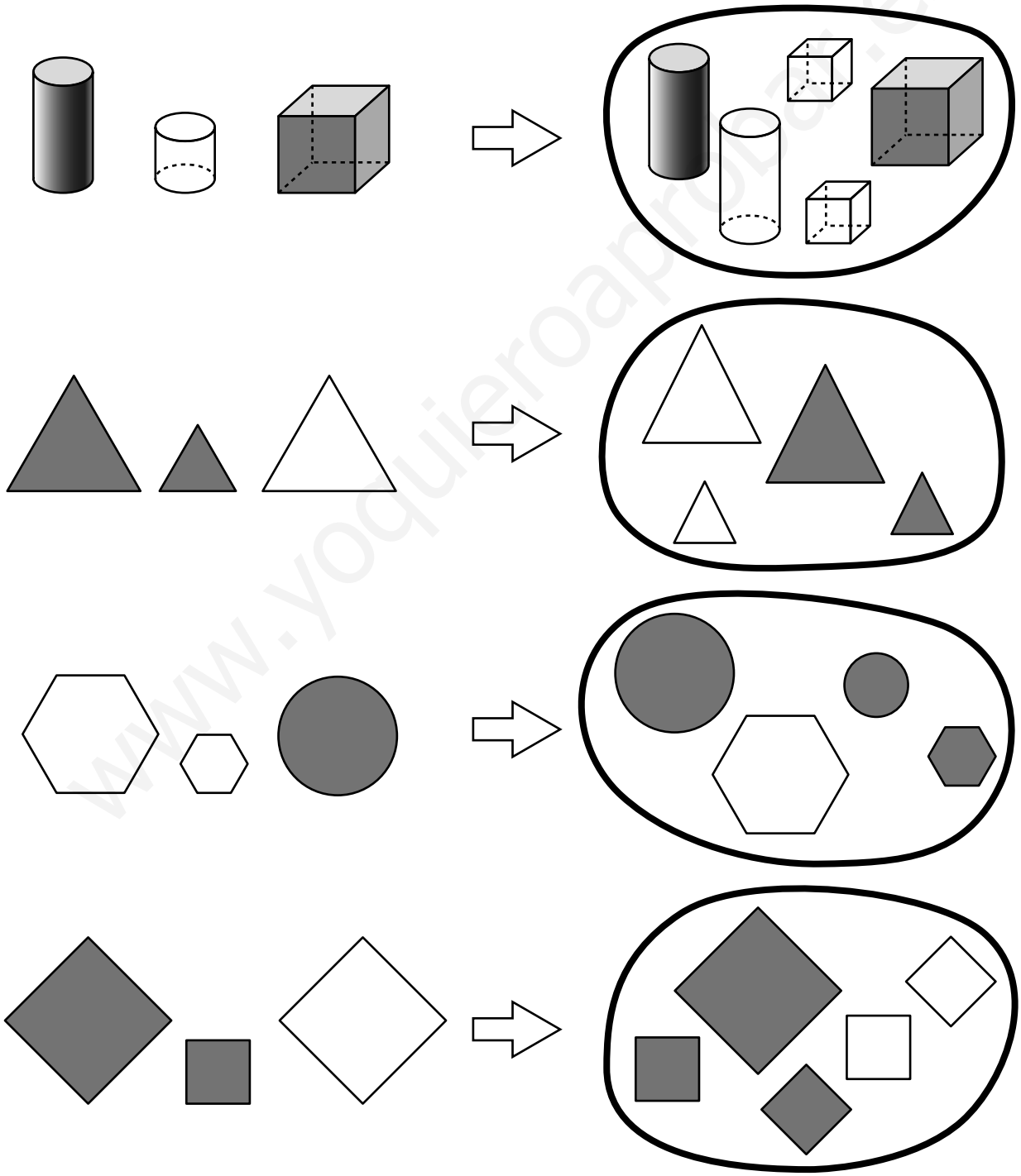

¿Qué figura de la derecha continúa la serie en cada caso?

www.yoquieroaprobar.es

© GRUPO ANAYA, S.A., Matemáticas 3.º Educación Primaria. Material fotocopiable autorizado.

# UNIDAD 7
## Matemáticas

**ADI**

**Nombre y apellidos:** .....

**Curso:** ..... **Fecha:** .....

### RAZONAMIENTO LÓGICO

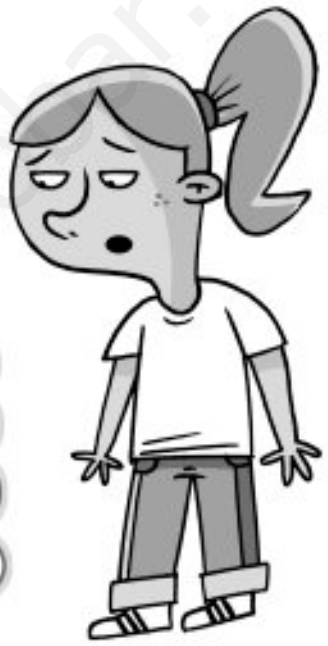

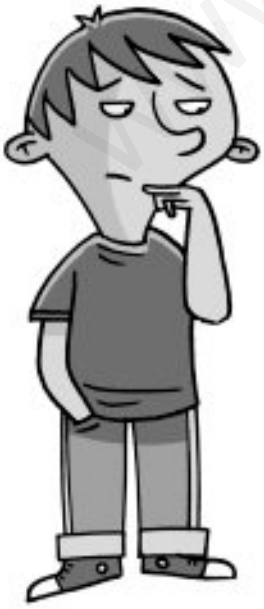

Completa los números que faltan en cada tira.

| | | | | |
|---|---|---|---|---|
| 8<br>0 | 5<br>3 | 4<br>4 | 2<br>6 | 7<br>..... |
| 8 | 8 | 8 | ..... | ..... |

| | | | | |
|---|---|---|---|---|
| 5<br>5 | 6<br>4 | 2<br>8 | 9<br>..... | .....<br>3 |
| 10 | 10 | ..... | ..... | ..... |

| | | | | |
|---|---|---|---|---|
| 7<br>5 | 3<br>9 | 8<br>..... | .....<br>10 | 6<br>..... |
| ..... | ..... | 12 | ..... | ..... |

| | | | | |
|---|---|---|---|---|
| 10<br>..... | 5<br>..... | 7<br>..... | .....<br>11 | 8<br>..... |
| 14 | ..... | ..... | ..... | ..... |

www.yoquieroaprobar.es

© GRUPO ANAYA, S.A., Matemáticas 3.º Educación Primaria. Material fotocopiable autorizado.

# UNIDAD 7
## Matemáticas

**ADI**

**Nombre y apellidos:** .....

**Curso:** ..... **Fecha:** .....

### PENSAMIENTO LÓGICO

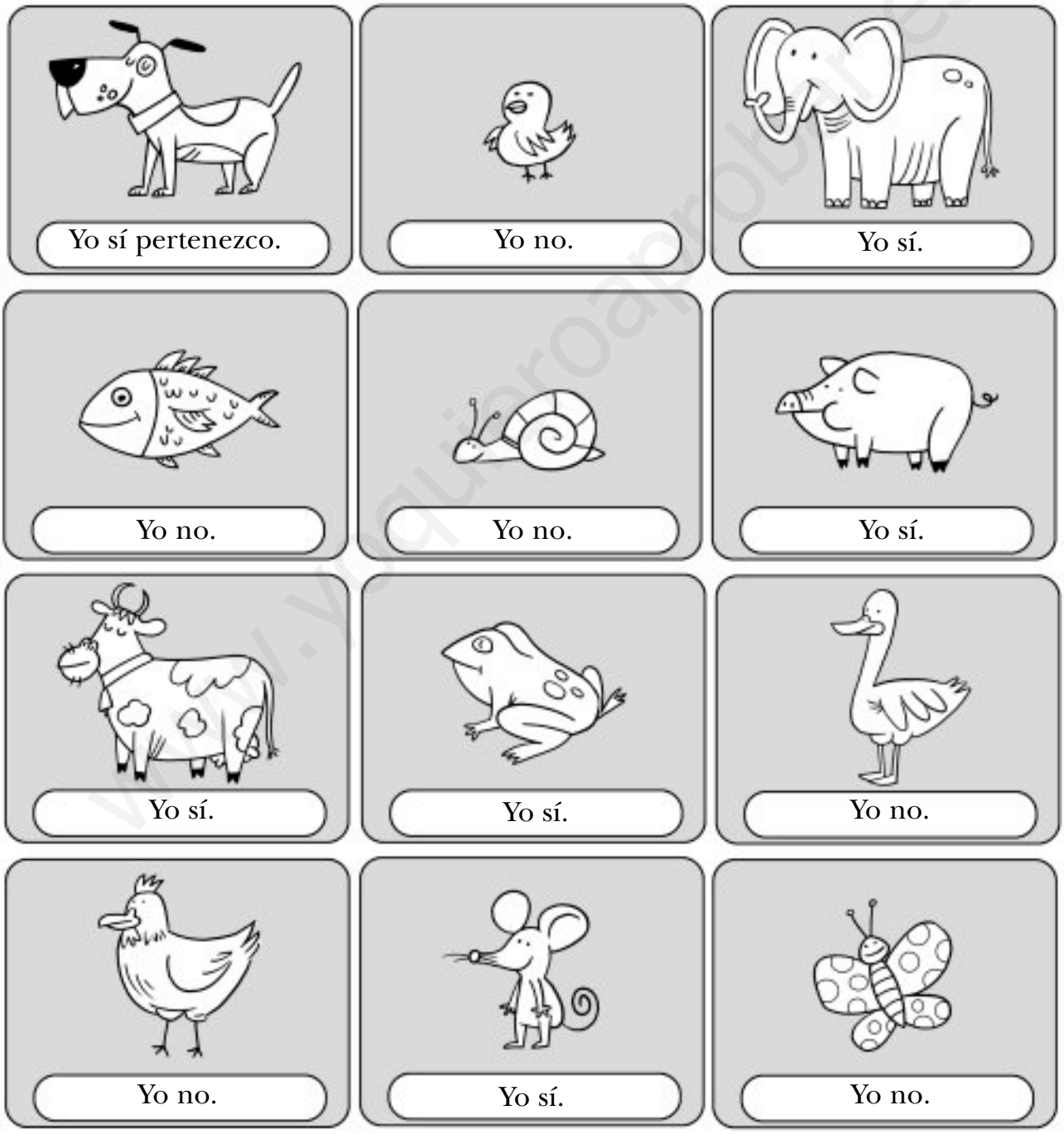

Colorea todos los animales que pertenecen a la misma colección.

¿Qué característica tienen en común? .....

© GRUPO ANAYA, S.A., Matemáticas 3.º Educación Primaria. Material fotocopiable autorizado.

# UNIDAD 8
## Matemáticas

**ADI**

**Nombre y apellidos:** .....

**Curso:** ..... **Fecha:** .....

### OBSERVACIÓN - ATENCIÓN - ESTRUCTURACIÓN ESPACIAL

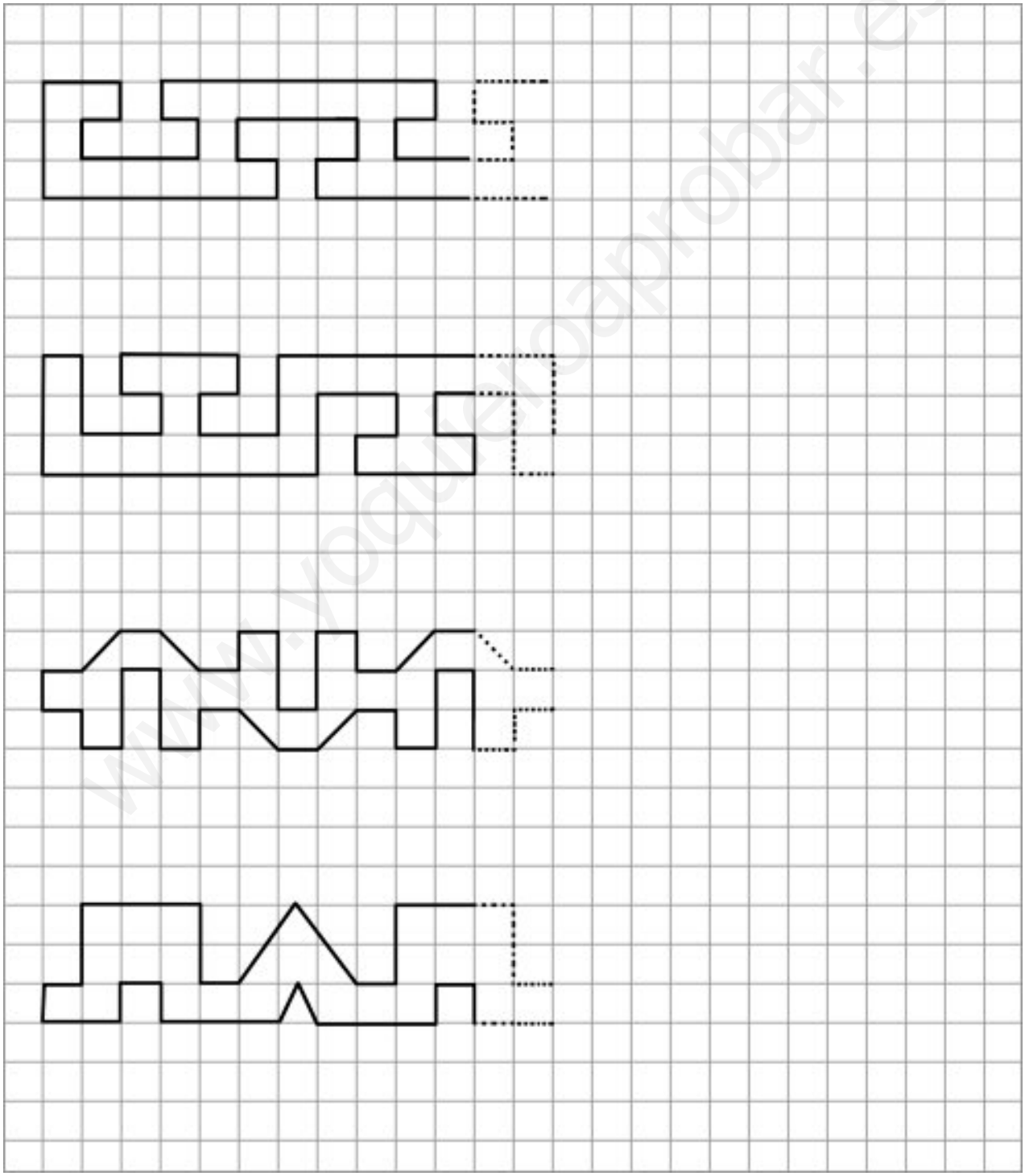

Continúa las siguientes cenefas.

www.yoquieroaprobar.es

© GRUPO ANAYA, S.A., Matemáticas 3.º Educación Primaria. Material fotocopiable autorizado.

# UNIDAD 8
## Matemáticas

**ADI**

**Nombre y apellidos:** .....

**Curso:** ..... **Fecha:** .....

### ESTRUCTURACIÓN ESPACIAL

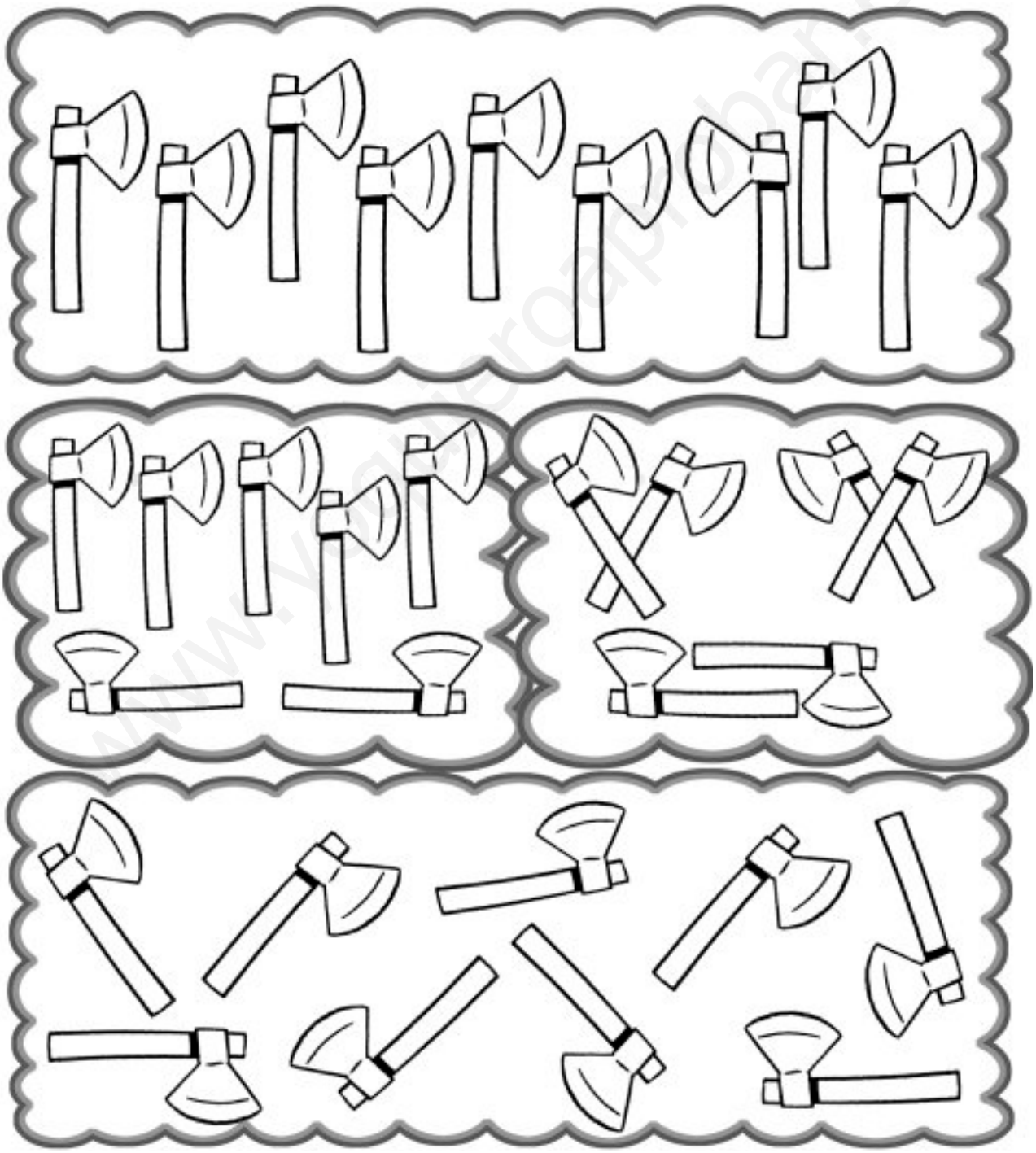

En cada montón hay un hacha al revés. Colorea de azul las que están al derecho, y de rojo las que están al revés.

www.yoquieroaprobar.es

© GRUPO ANAYA, S.A., Matemáticas 3.º Educación Primaria. Material fotocopiable autorizado.

# UNIDAD 9
## Matemáticas

**ADI**

**Nombre y apellidos:** .....

**Curso:** ..... **Fecha:** .....

### ESTRUCTURACIÓN TEMPORAL

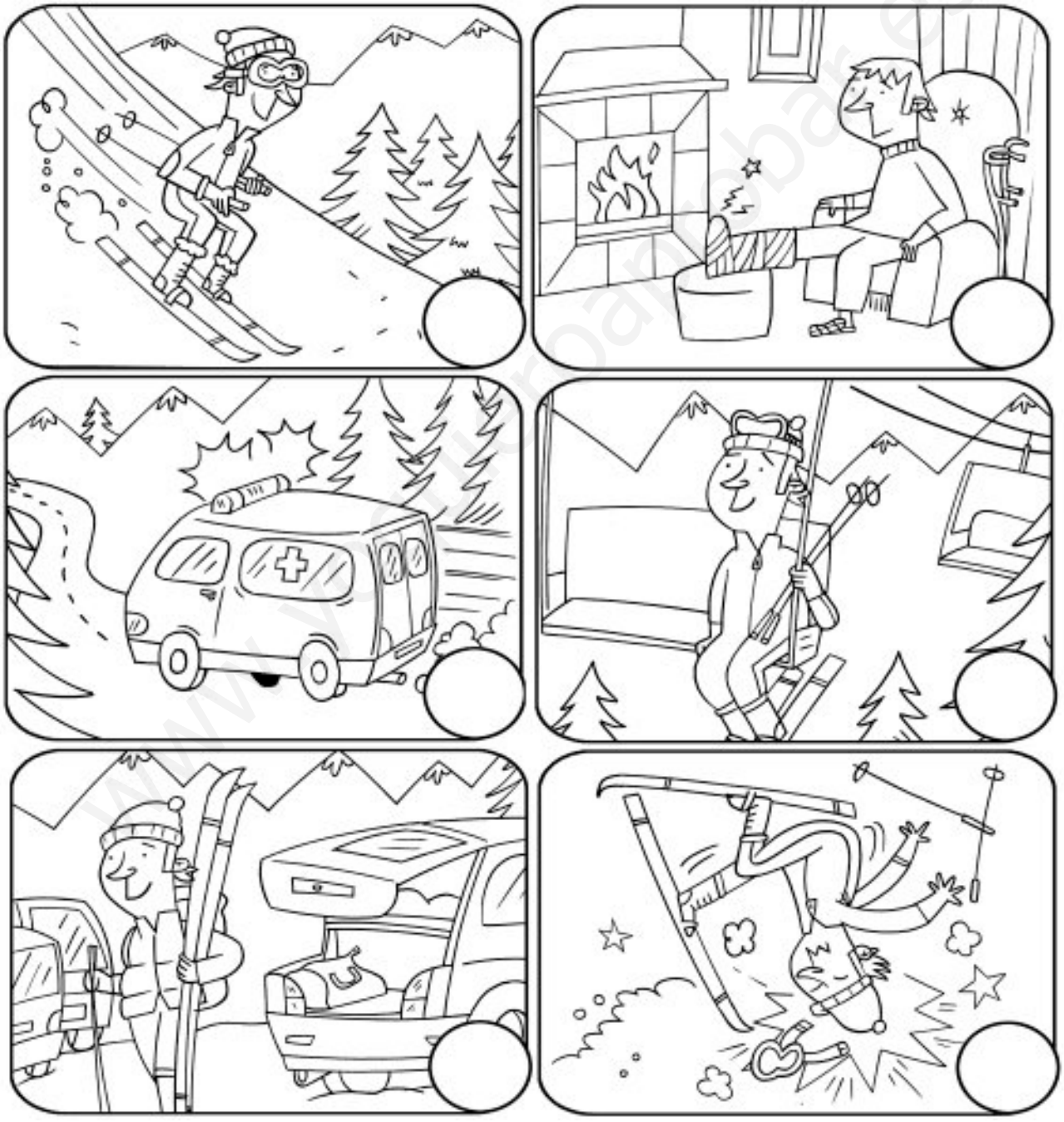

Colorea las viñetas y numéralas para ordenar la historia.

SUGERENCIA: También puedes recortar las viñetas y pegarlas, ordenadas, en una hoja.

www.yoquieroaprobar.es

© GRUPO ANAYA, S.A., Matemáticas 3.º Educación Primaria. Material fotocopiable autorizado.

# UNIDAD 9
## Matemáticas

**ADI**

**Nombre y apellidos:** .....

**Curso:** ..... **Fecha:** .....

### RAZONAMIENTO

Todos los objetos rodeados son de la misma familia. Coloréalos para distinguirlos mejor.

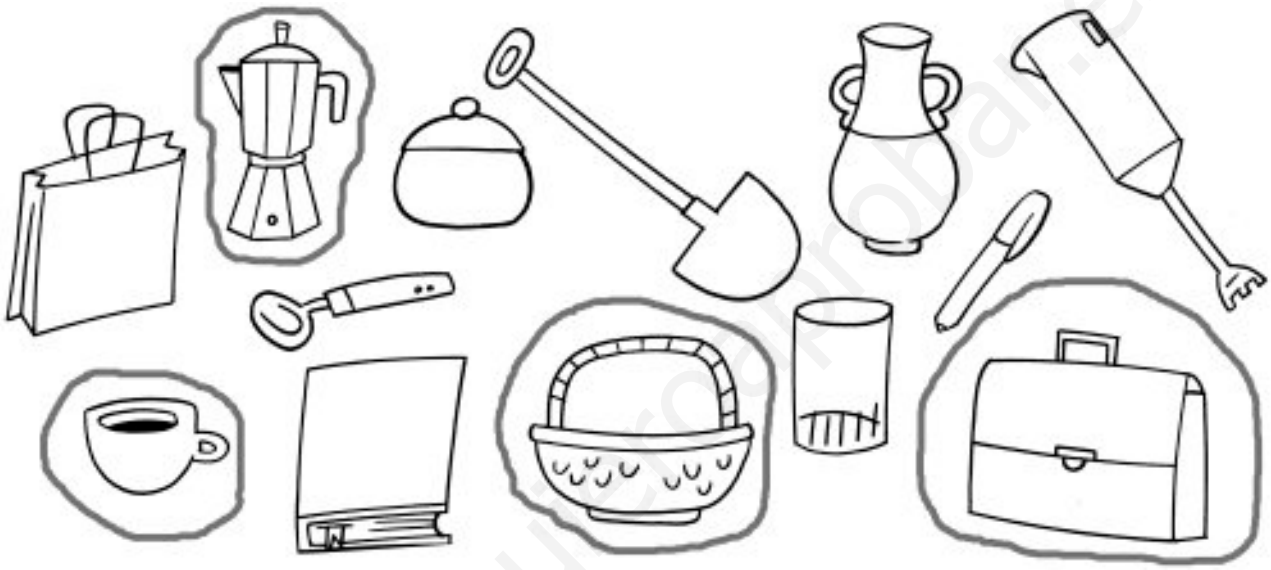

Rodea ahora los cinco objetos que también son de la familia anterior, y coloréalos.

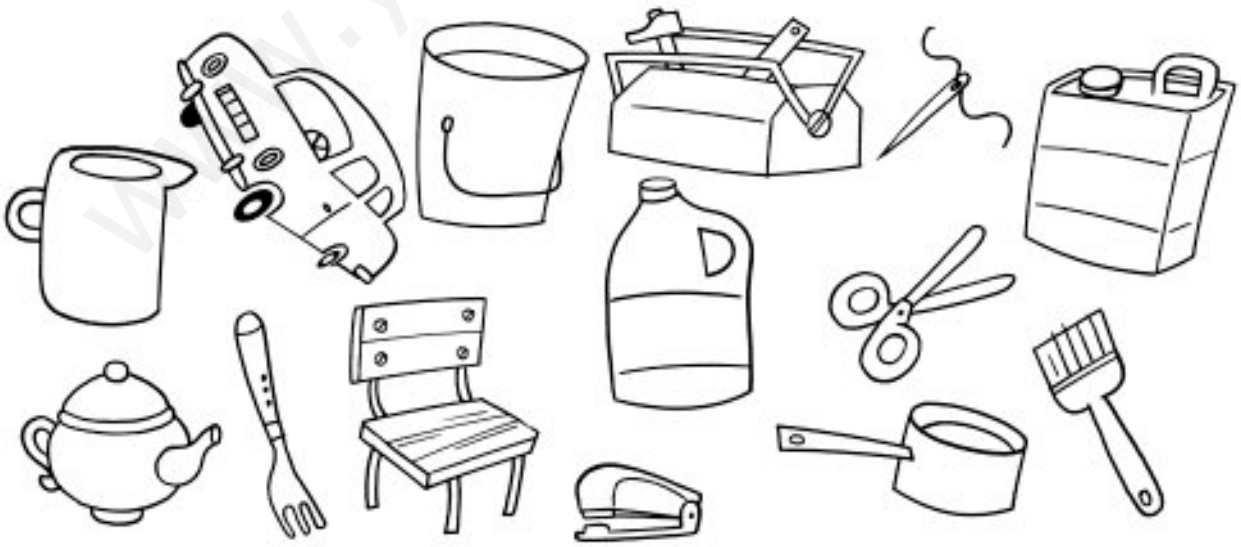

Completa.

Los objetos de la familia son los que .....

www.yoquieroaprobar.es

© GRUPO ANAYA, S.A., Matemáticas 3.º Educación Primaria. Material fotocopiable autorizado.

| UNIDAD 10<br>Matemáticas | ADI |
|---|---|

**Nombre y apellidos:** .....

**Curso:** ..... **Fecha:** .....

## ESTRUCTURACIÓN ESPACIAL

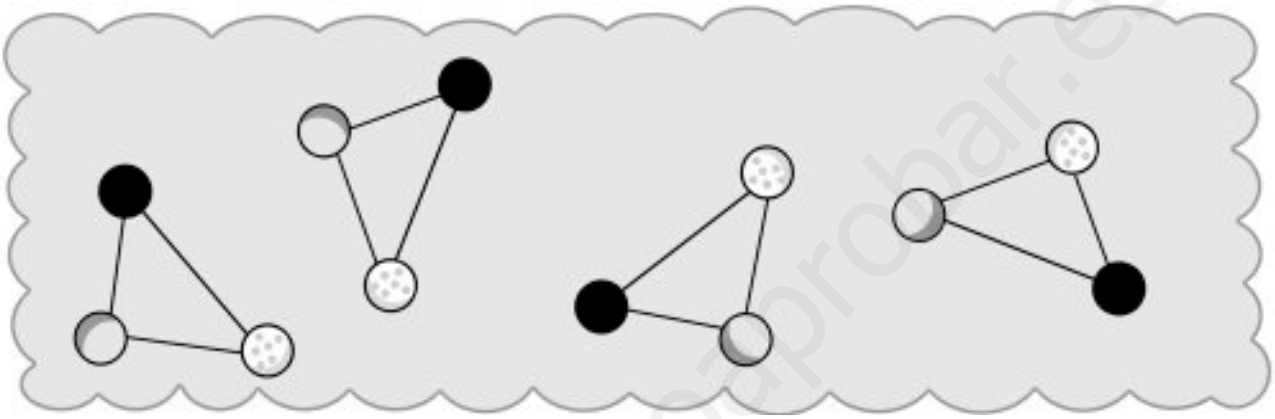

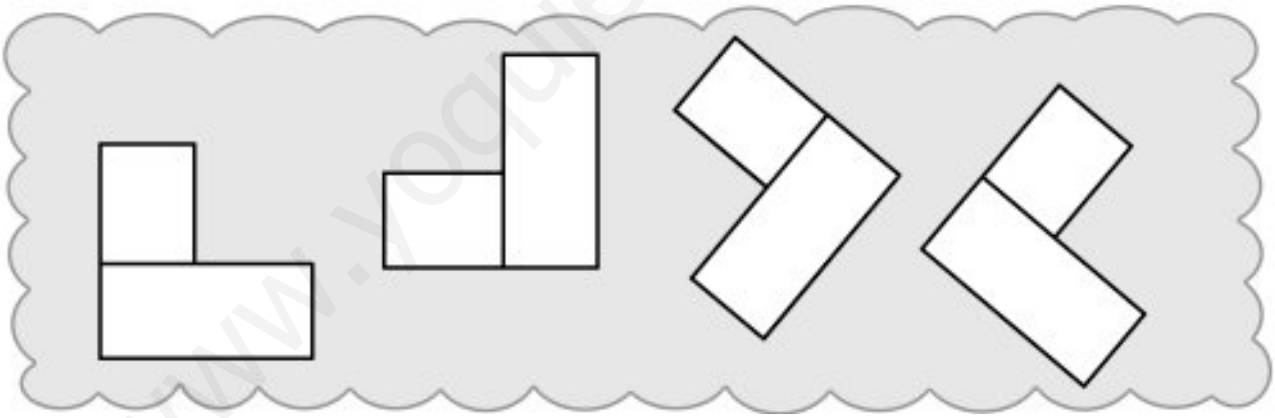

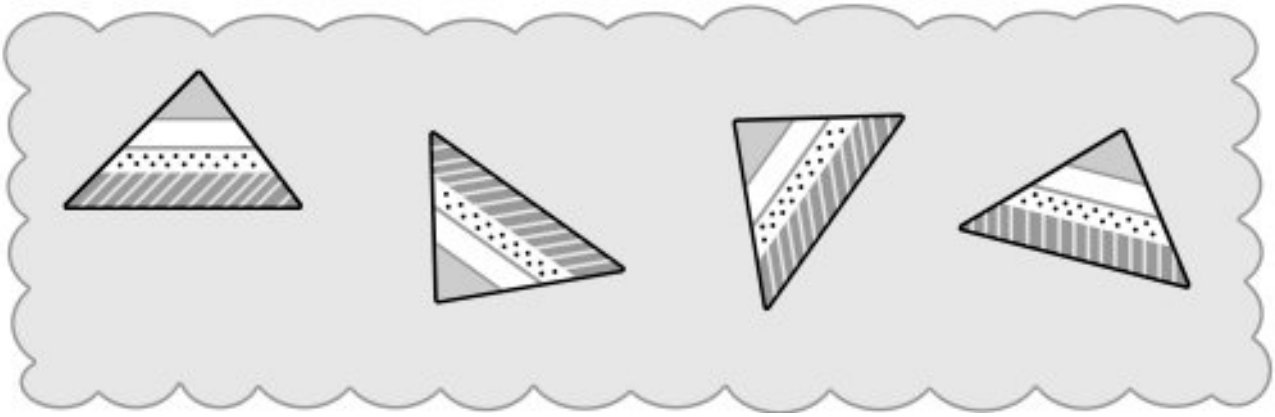

Rodea la figura que es diferente de las otras en cada serie.

www.yoquieroaprobar.es

© GRUPO ANAYA, S.A., Matemáticas 3.º Educación Primaria. Material fotocopiable autorizado.

# UNIDAD 10
## Matemáticas

**ADI**

**Nombre y apellidos:** .....

**Curso:** ..... **Fecha:** .....

### CREATIVIDAD - INTERPRETACIÓN DE CÓDIGOS

Completa los carteles y los dibujos que faltan.

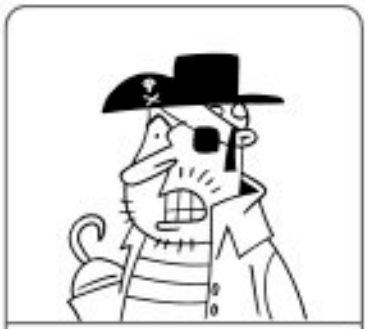

PIRATA

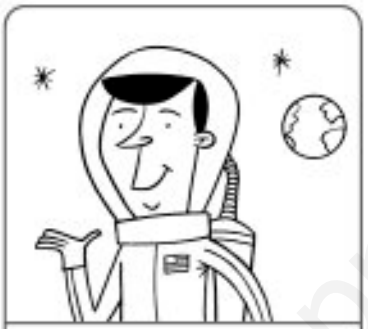

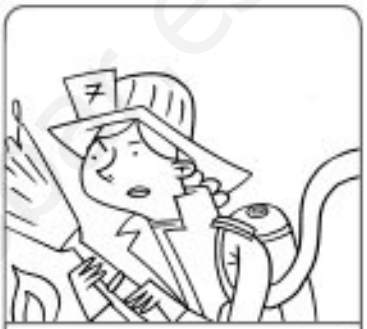

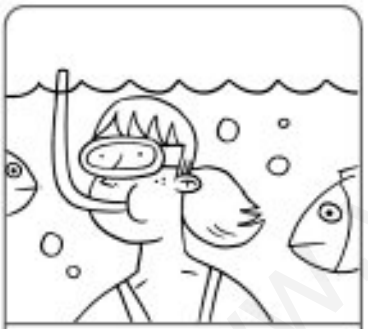

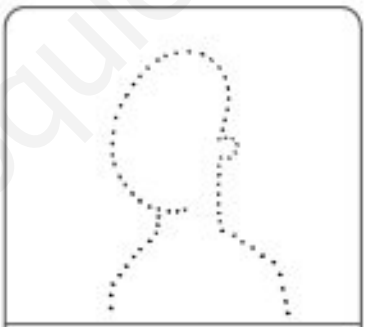

SOLDADO

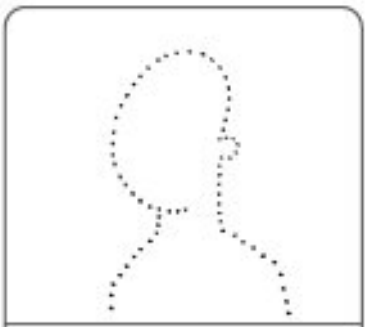

MÉDICA

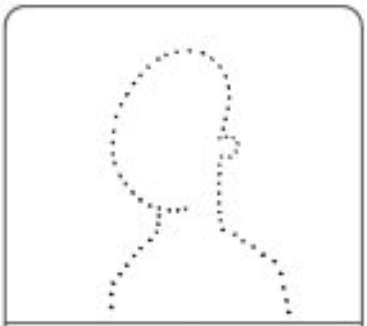

PAYASO

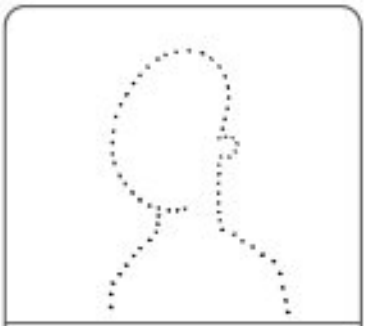

POLICÍA

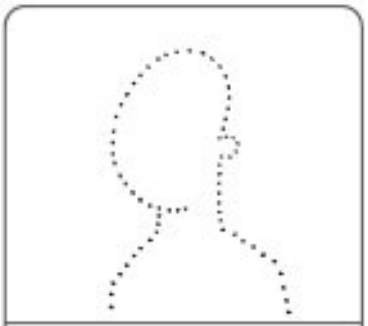

MONTAÑERA

www.yoquieroaprender.es

© GRUPO ANAYA, S.A., Matemáticas 3.º Educación Primaria. Material fotocopiable autorizado.

# UNIDAD 11
## Matemáticas

**ADI**

**Nombre y apellidos:** .....

**Curso:** ..... **Fecha:** .....

### OBSERVACIÓN - ATENCIÓN - ESTRUCTURACIÓN ESPACIAL

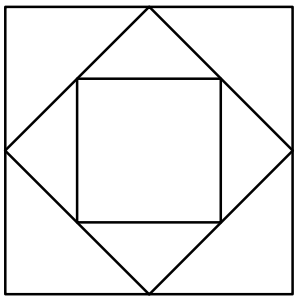

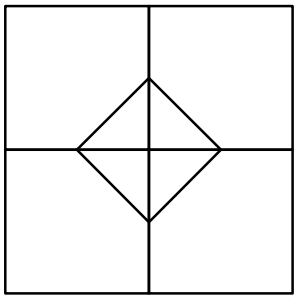

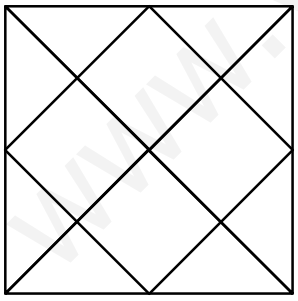

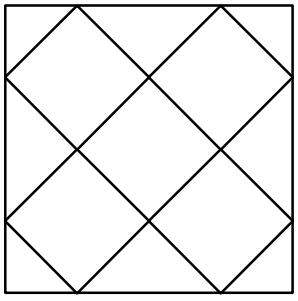

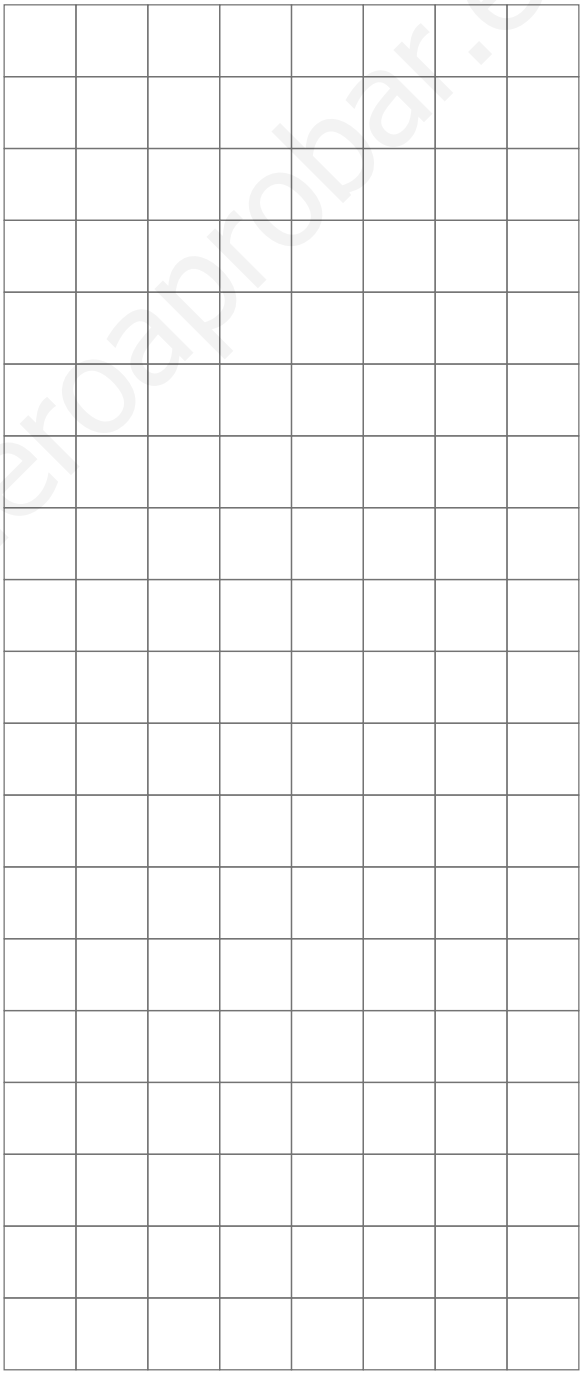

Reproduce cada figura con ayuda de la cuadrícula.

www.yoquieroaprobar.es

© GRUPO ANAYA, S.A., Matemáticas 3.º Educación Primaria. Material fotocopiable autorizado.

# UNIDAD 11
## Matemáticas

**ADI**

**Nombre y apellidos:** .....

**Curso:** ..... **Fecha:** .....

### PENSAMIENTO LÓGICO

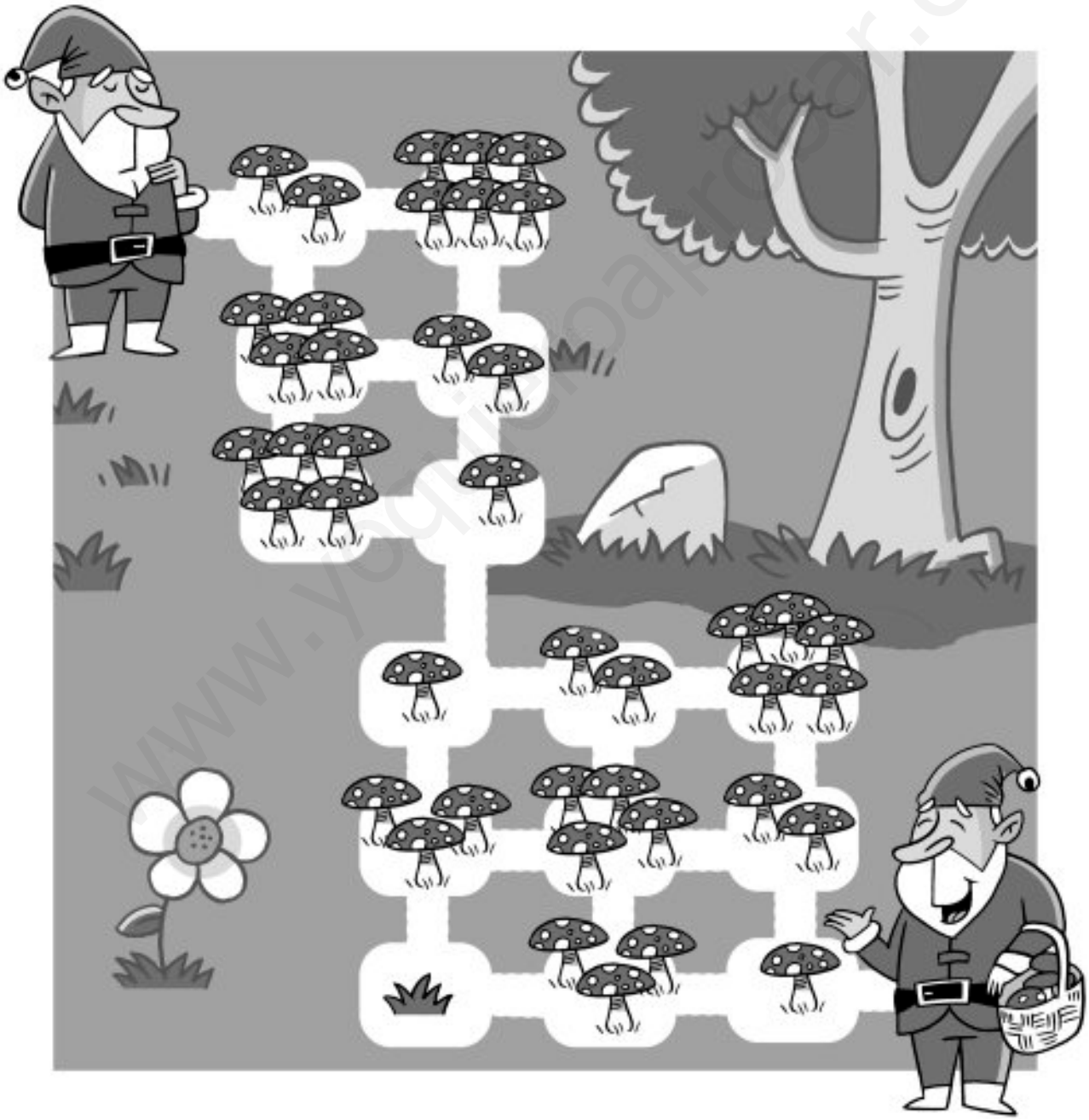

Momo solamente avanza hacia la derecha y hacia abajo. Señala en rojo el camino que seguirá para recoger el mayor número de setas.

¿Cuántas setas ha recogido? .....

www.yoquieroaprobar.es

© GRUPO ANAYA, S.A., Matemáticas 3.º Educación Primaria. Material fotocopiable autorizado.

| UNIDAD 12<br>Matemáticas | ADI |
|---|---|

**Nombre y apellidos:** .....

**Curso:** ..... **Fecha:** .....

## ESTRUCTURACIÓN ESPACIAL

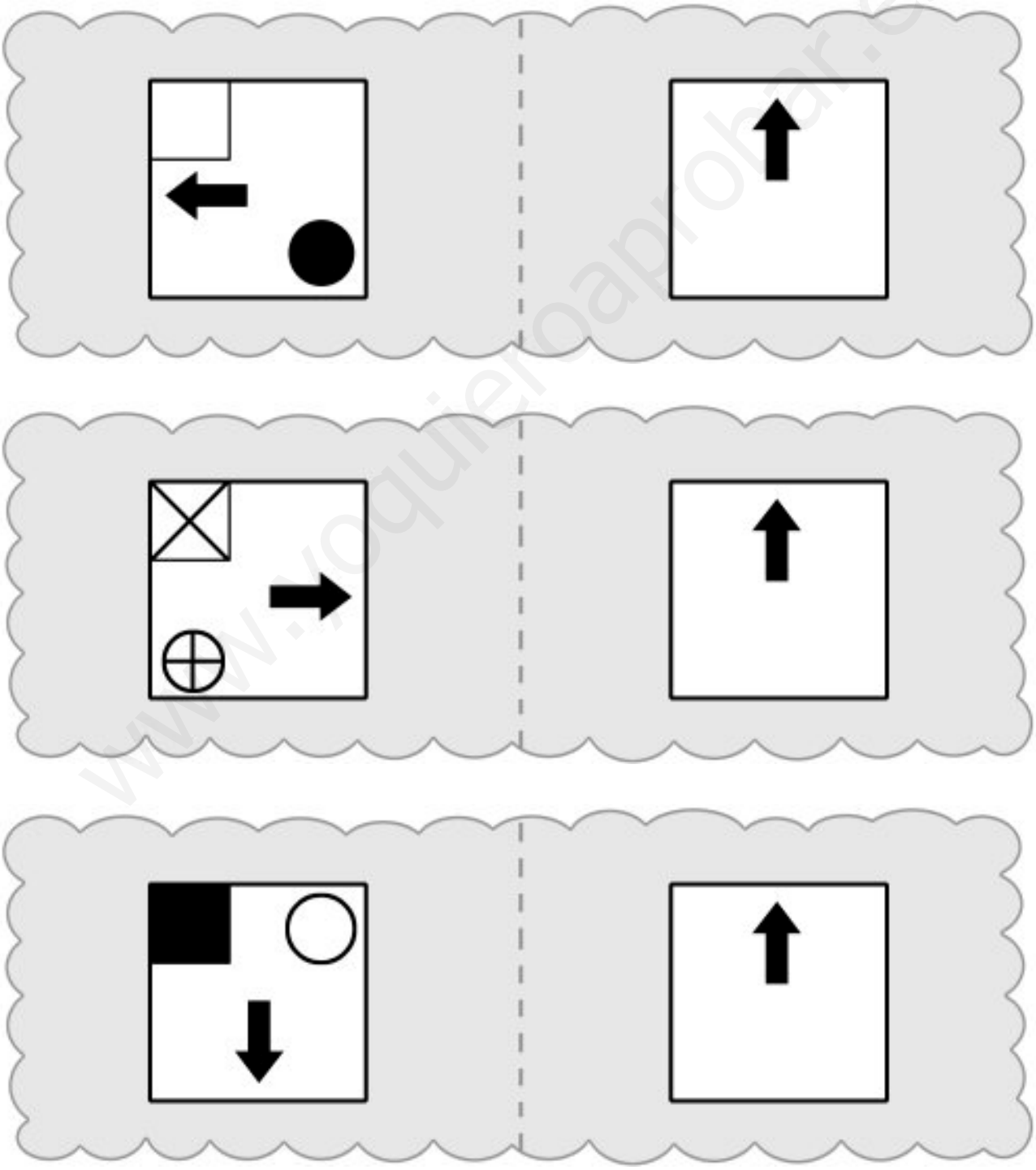

Dibuja unos cuadrados exactamente iguales pero girados, de forma que la flecha quede hacia arriba.

www.yoquieroaprobar.es

© GRUPO ANAYA, S.A., Matemáticas 3.º Educación Primaria. Material fotocopiable autorizado.

# UNIDAD 12
## Matemáticas

**ADI**

**Nombre y apellidos:** .....

**Curso:** ..... **Fecha:** .....

### PENSAMIENTO LÓGICO

Piensa, calcula y escribe, en su casilla, el valor de cada fruta.

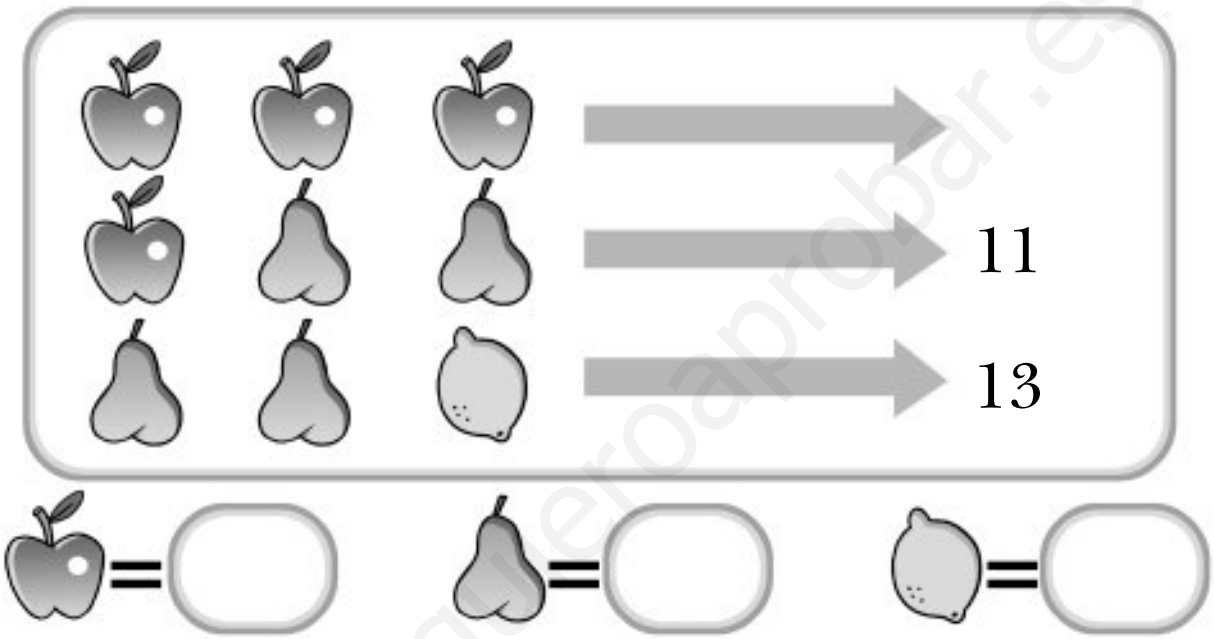


Completa los números que faltan en las dos casillas de abajo.

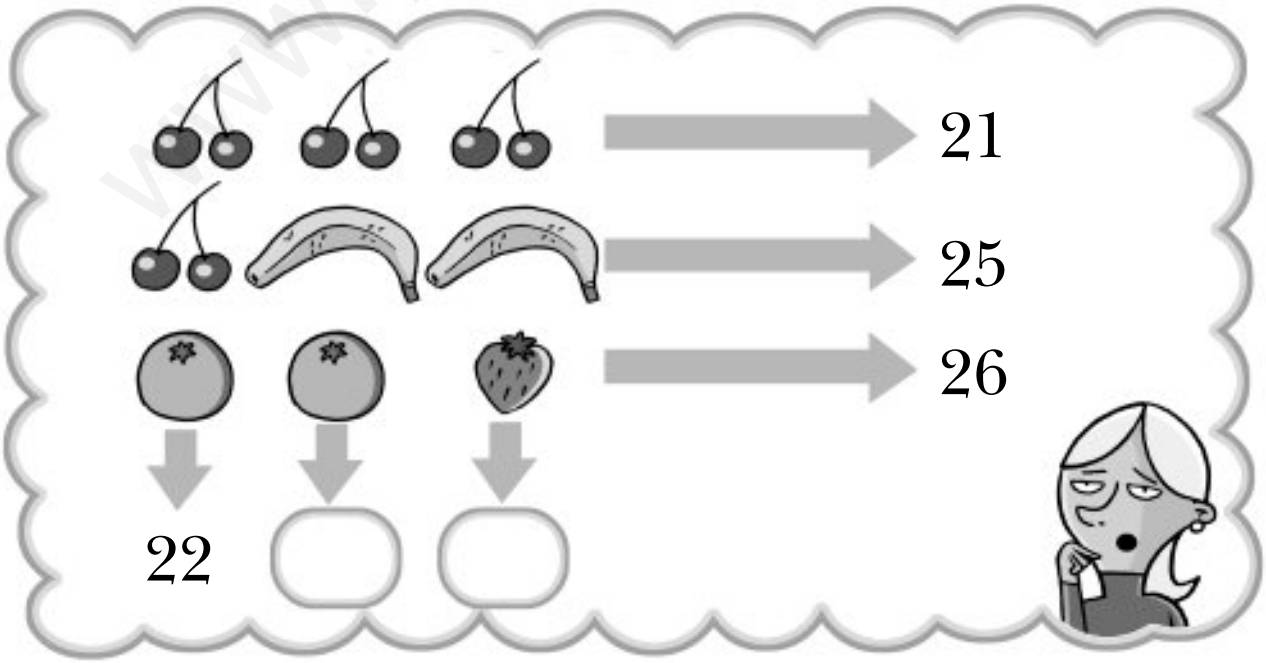


www.yoquieroaprobar.es

© GRUPO ANAYA, S.A., Matemáticas 3.º Educación Primaria. Material fotocopiable autorizado.

# UNIDAD 13
## Matemáticas

**ADI**

**Nombre y apellidos:** .....

**Curso:** ..... **Fecha:** .....

### ESTRUCTURACIÓN ESPACIAL

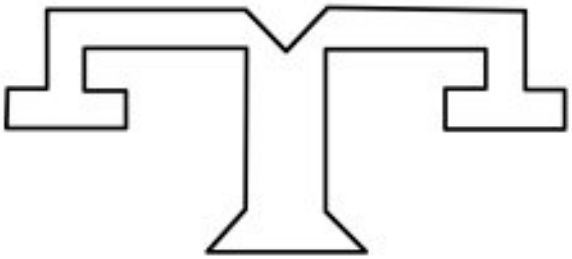

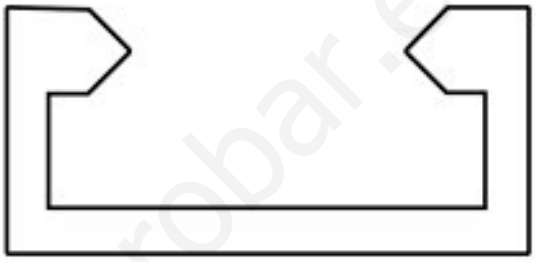

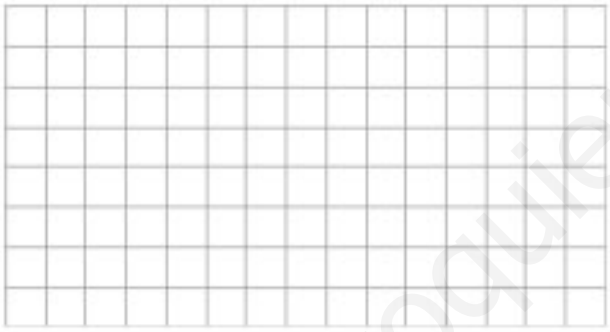

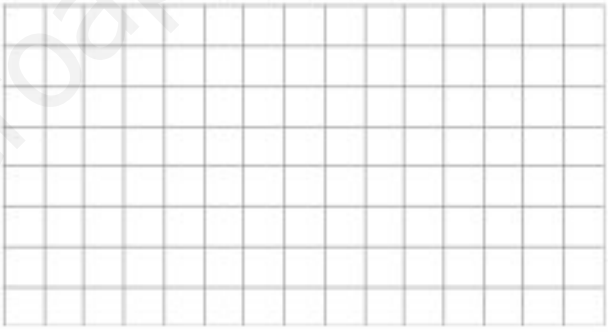

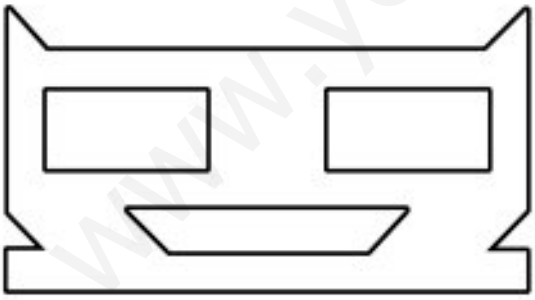

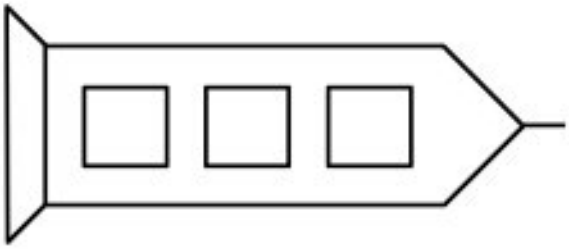

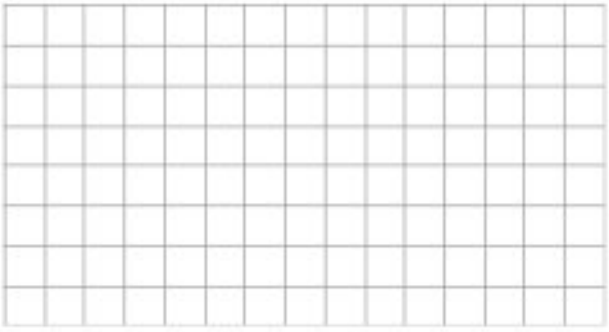

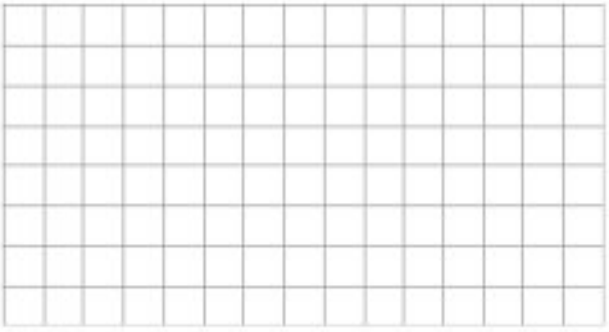

Reproduce cada figura en cada cuadrícula.

www.yoquieroaprobar.es

© GRUPO ANAYA, S.A., Matemáticas 3.º Educación Primaria. Material fotocopiable autorizado.

# UNIDAD 13
## Matemáticas

**ADI**

**Nombre y apellidos:** .....

**Curso:** ..... **Fecha:** .....

## CREACIÓN - IDENTIFICACIÓN DE CÓDIGOS

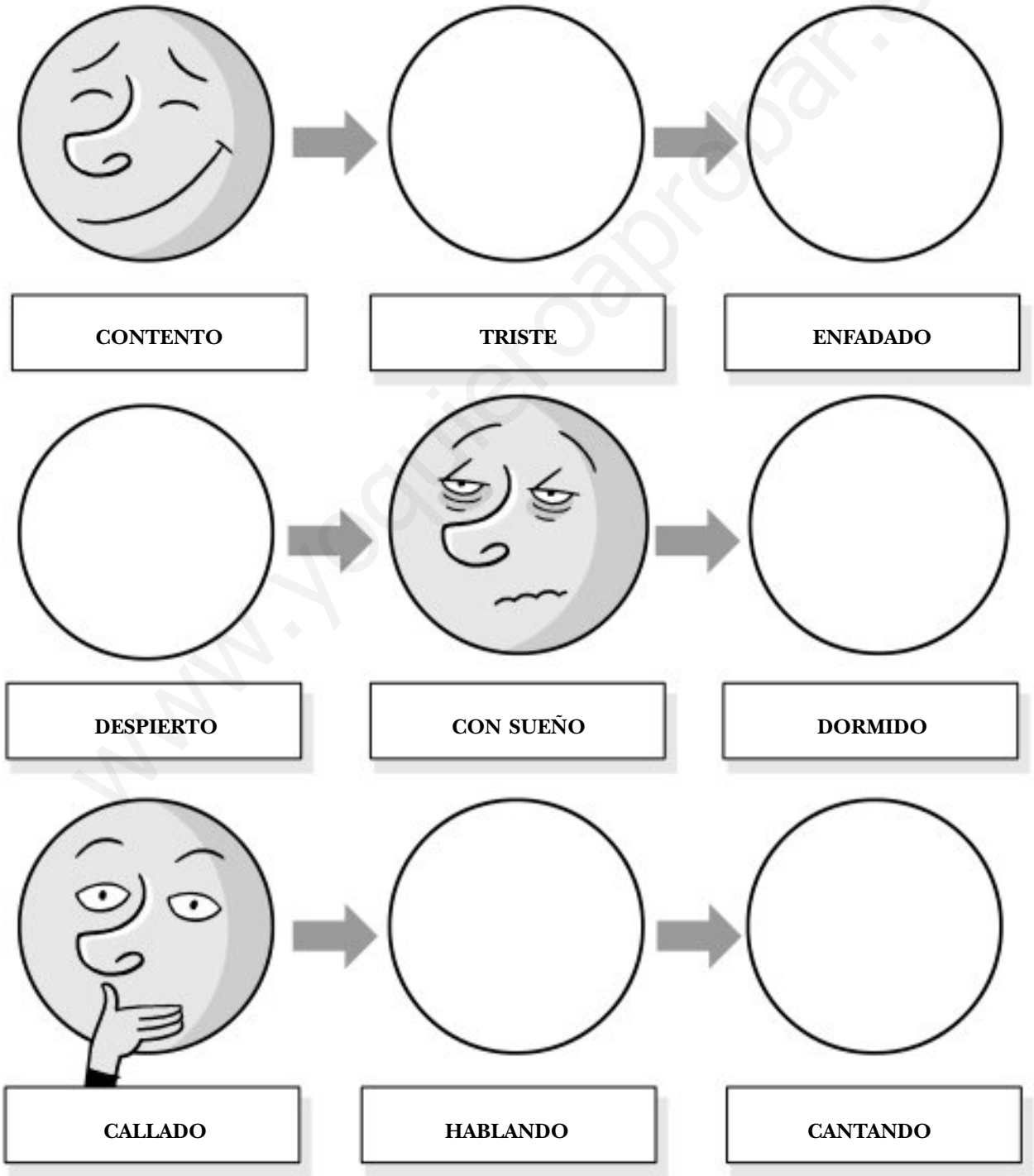

Completa los círculos vacíos.

www.yoquieroaprobar.es

© GRUPO ANAYA, S.A., Matemáticas 3.º Educación Primaria. Material fotocopiable autorizado.

# UNIDAD 14
## Matemáticas

**ADI**

**Nombre y apellidos:** .....

**Curso:** ..... **Fecha:** .....

### OBSERVACIÓN - ATENCIÓN - ESTRUCTURACIÓN ESPACIAL

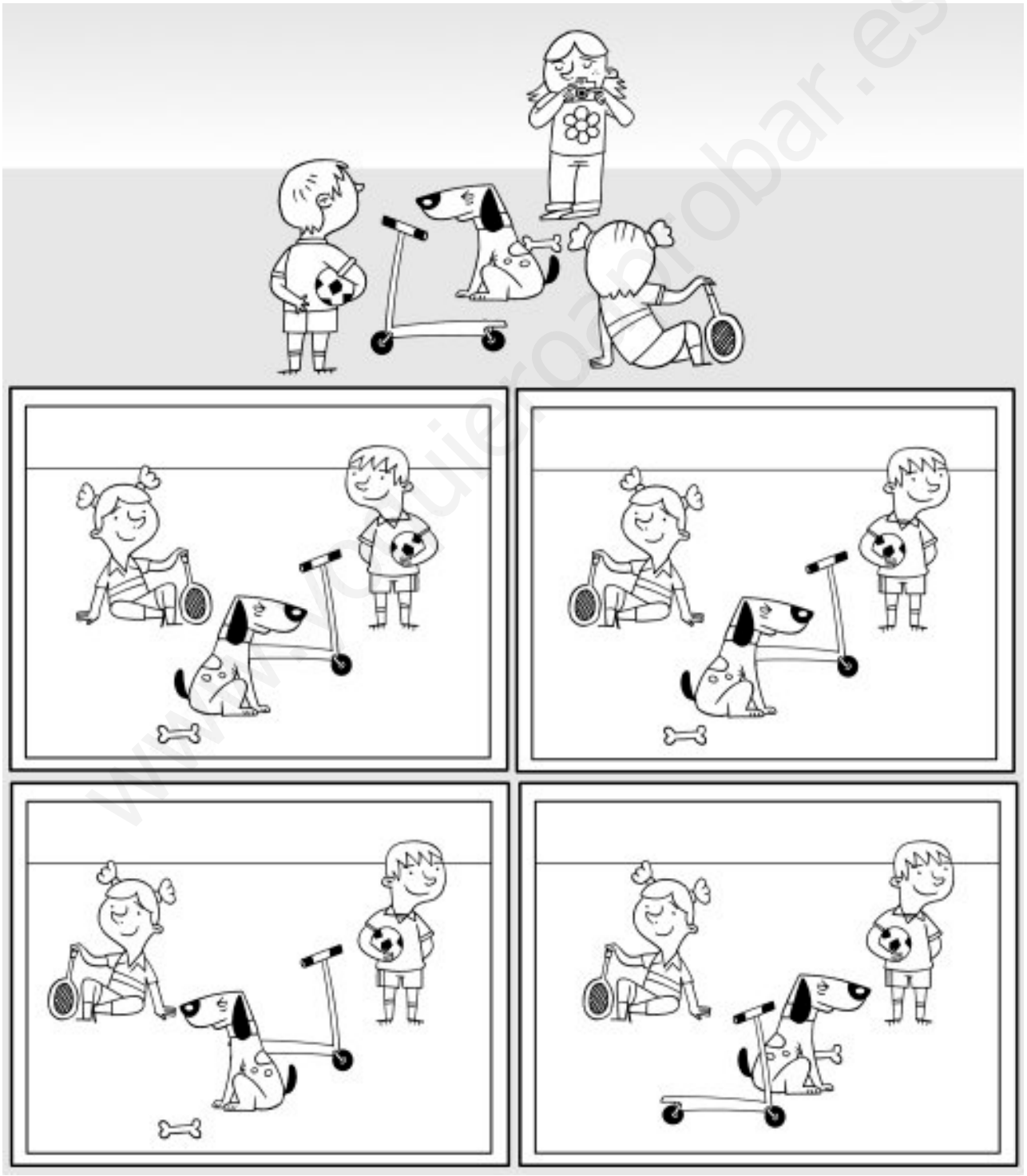

Colorea la viñeta que corresponde a la foto que está haciendo María.

www.yoquieroaprobar.es

© GRUPO ANAYA, S.A., Matemáticas 3.º Educación Primaria. Material fotocopiable autorizado.

# UNIDAD 14
## Matemáticas

**ADI**

**Nombre y apellidos:** .....

**Curso:** ..... **Fecha:** .....

### PENSAMIENTO LÓGICO

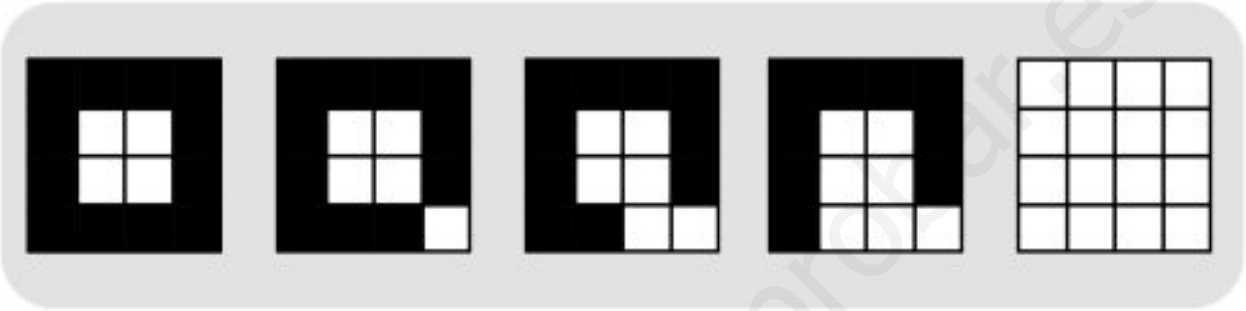

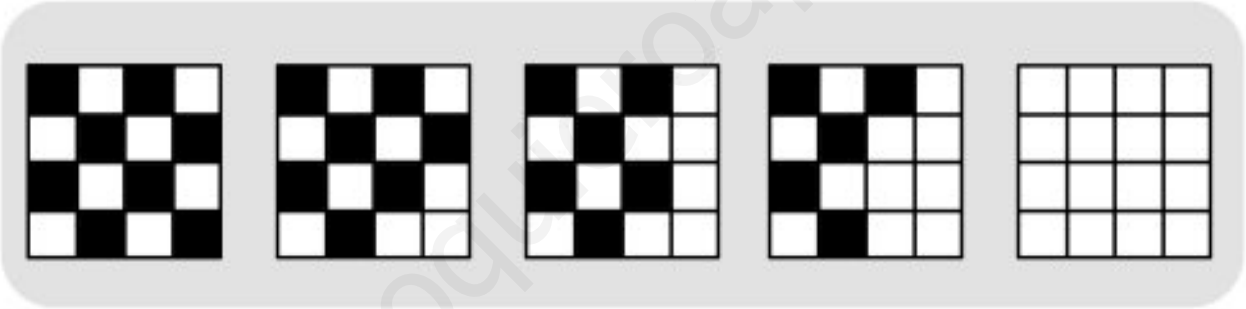

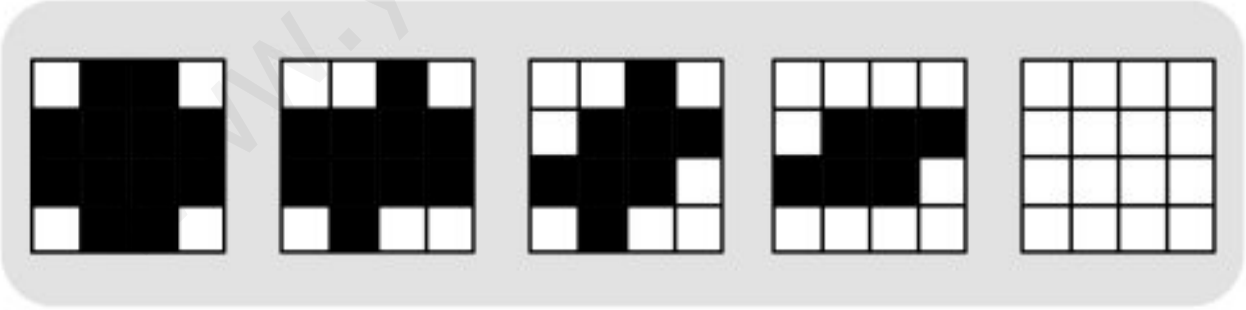

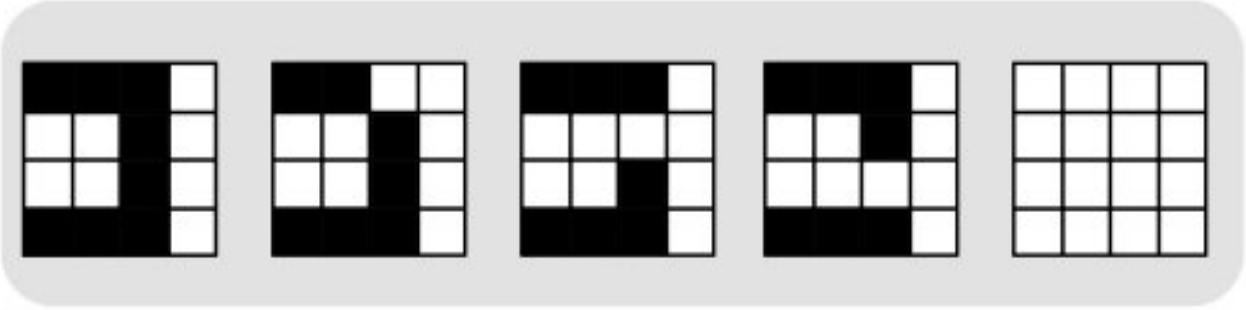

Fíjate en las figuras de cada fila y dibuja la siguiente.

www.yoquieroaprobar.es

© GRUPO ANAYA, S.A., Matemáticas 3.º Educación Primaria. Material fotocopiable autorizado.

# UNIDAD 15
## Matemáticas

**ADI**

**Nombre y apellidos:** .....

**Curso:** ..... **Fecha:** .....

### ESTRUCTURACIÓN ESPACIAL

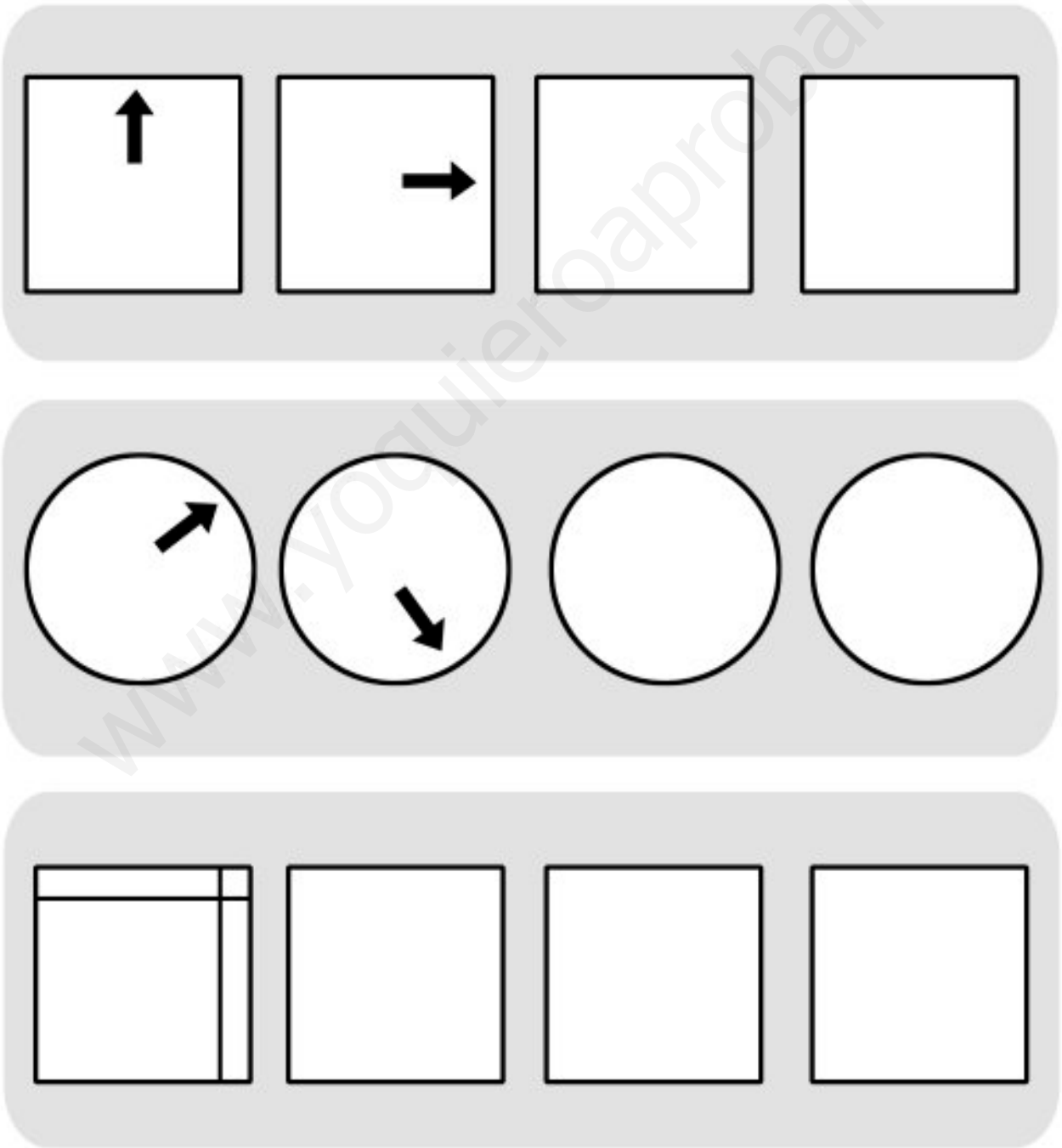

Completa las filas sabiendo que cada figura siempre gira un cuarto de vuelta hacia la derecha en relación con la anterior.

www.yoquieroaprobar.es

© GRUPO ANAYA, S.A., Matemáticas 3.º Educación Primaria. Material fotocopiable autorizado.

# UNIDAD 15
## Matemáticas

**ADI**

**Nombre y apellidos:** .....

**Curso:** ..... **Fecha:** .....

### RAZONAMIENTO LÓGICO

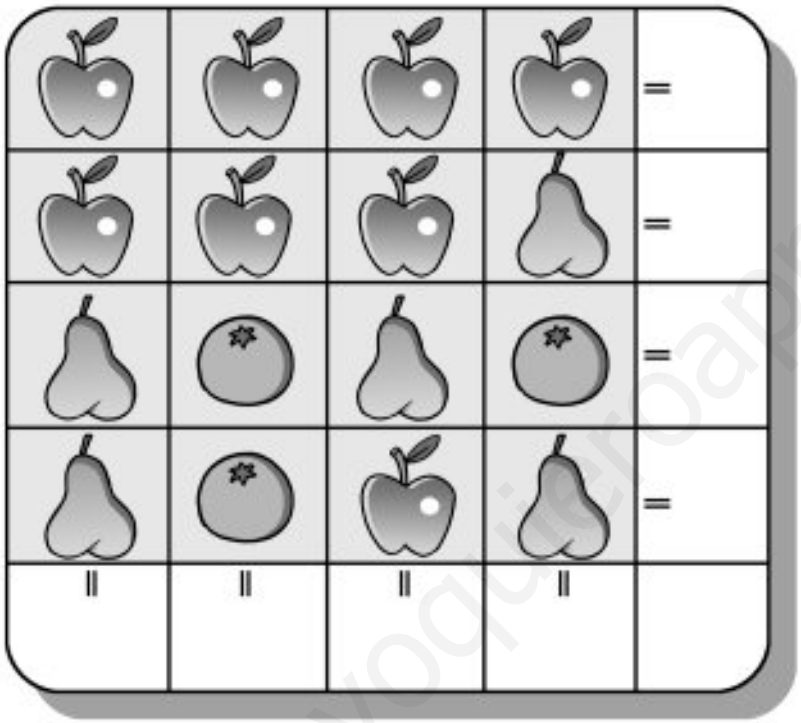

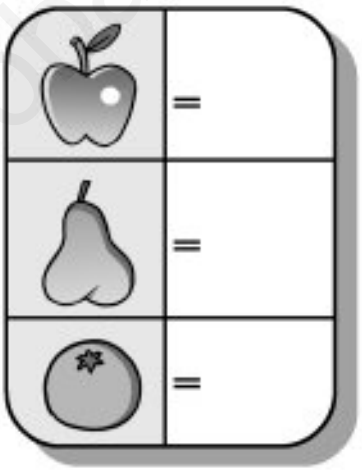

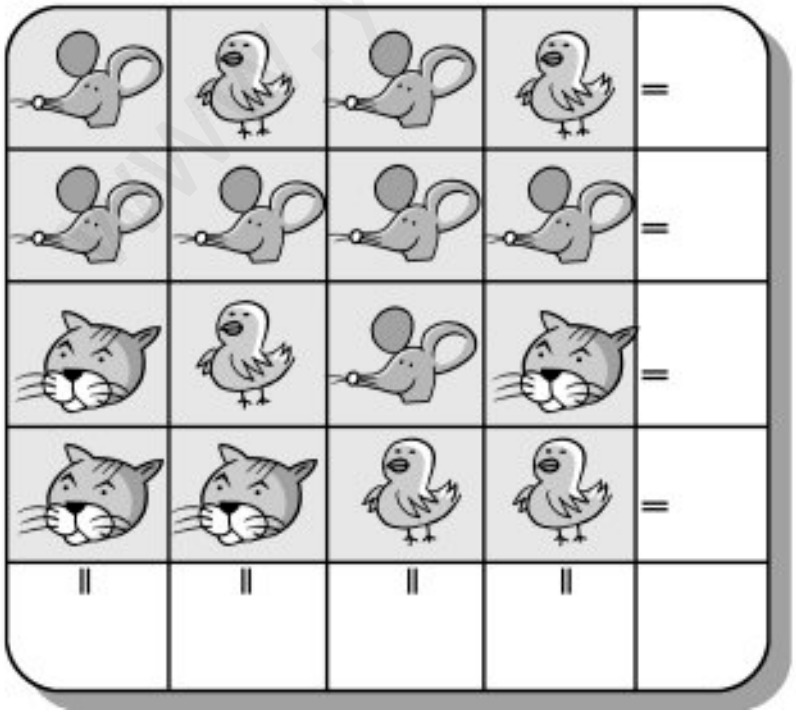

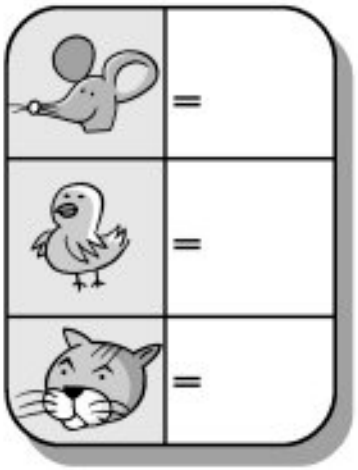

¿Qué valor tiene cada figura?

www.yoquieroaprobar.es

© GRUPO ANAYA, S.A., Matemáticas 3.º Educación Primaria. Material fotocopiable autorizado.