CUERPOS GEOMÉTRICOS Y POLÍGONOS

INTRODUCCIÓN

Este ejercicio está diseñado para jugar con los CUERPOS GEOMÉTRICOS en Educación Primaria (Tercer Nivel). Dentro de este tema conoceremos:

- Tipos de Cuerpos Geométricos (PRISMAS, PIRÁMIDES, CONOS, CILINDROS, ESFERAS).
- Elementos de los CUERPOS GEOMÉTRICOS (CARAS, ARISTAS, VÉRTICES).
- Los polígonos y sus elementos (LADOS, VÉRTICES, ÁNGULOS).
- Clases de polígonos (TRIÁNGULOS, CUADRILÁTEROS, PENTÁGONOS, HEXÁGONOS).

PREGUNTAS

1. NOMBRA LOS SIGUIENTES CUERPOS GEOMÉTRICOS.

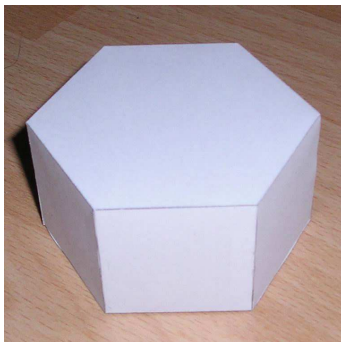

A

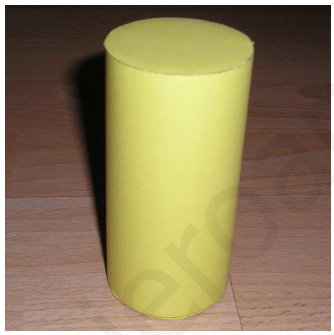

B

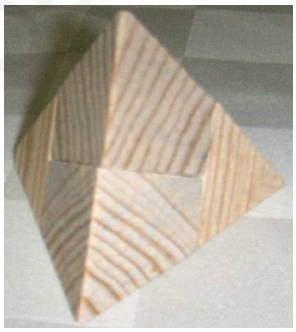

C

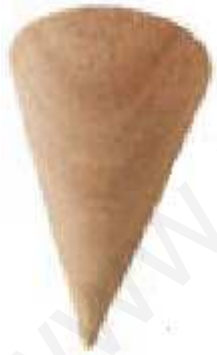

D

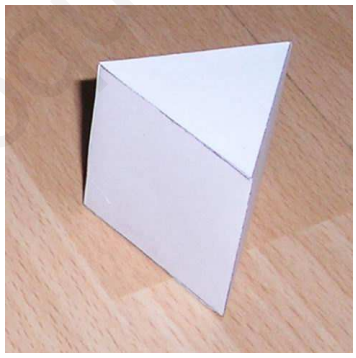

E

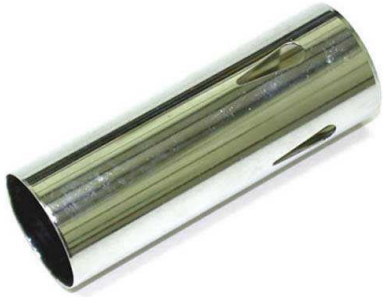

F

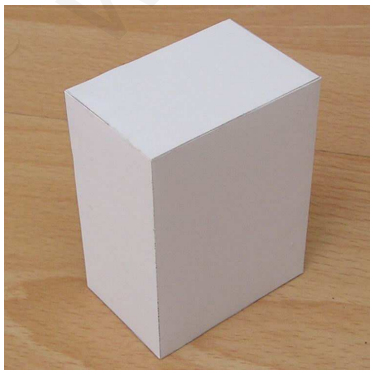

G

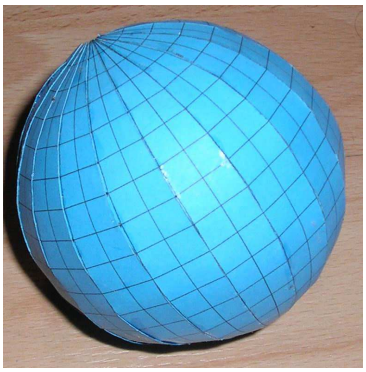

H

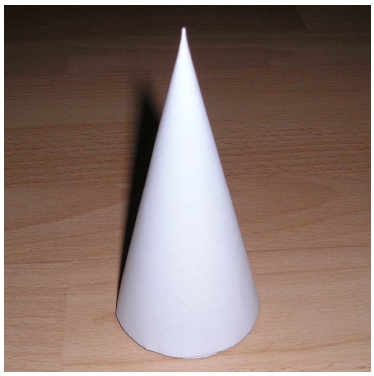

I

www.yoquieroaprobar.es

2.

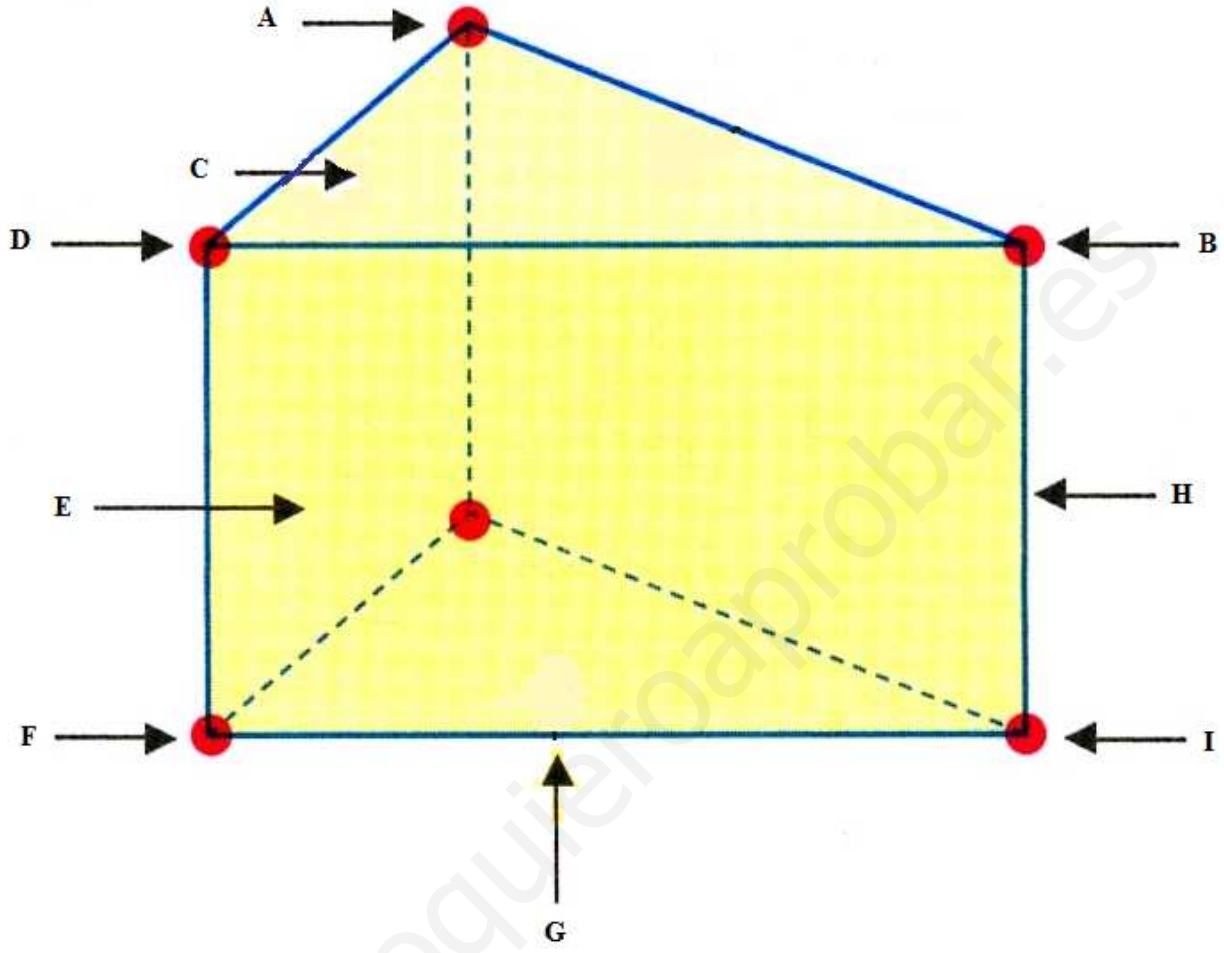

COMPLETA LA SIGUIENTE TABLA CON LOS ELEMENTOS DE LOS CUERPOS GEOMÉTRICOS: **VÉRTICE, CARA O ARISTA.**

3.

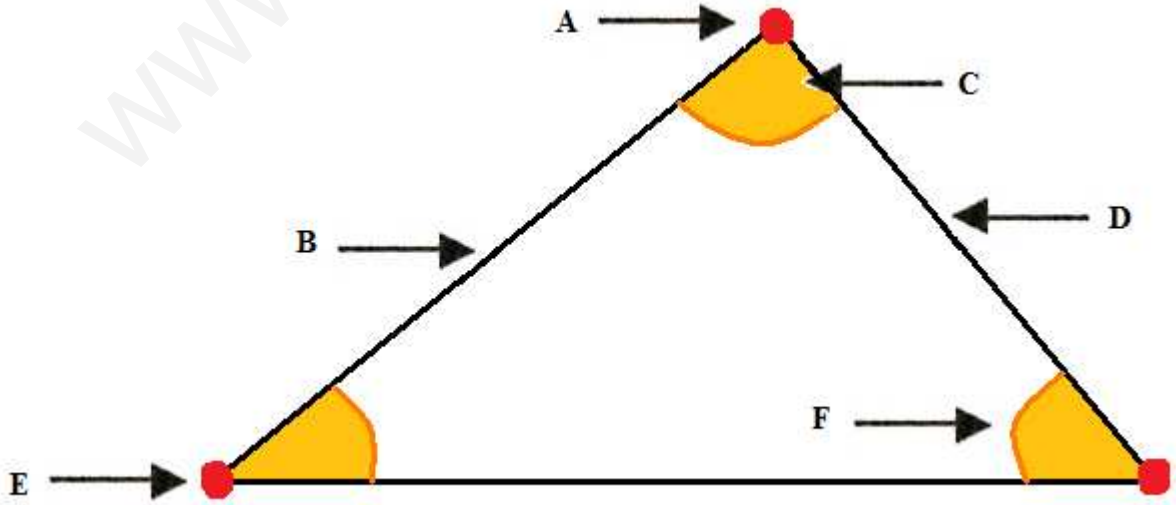

COMPLETA LA SIGUIENTE TABLA CON LOS ELEMENTOS DE UN POLÍGONO: **LADO, VÉRTICE O ÁNGULO.**

www.yoquieroaprobar.es

4. NOMBRA LOS SIGUIENTES POLÍGONOS.

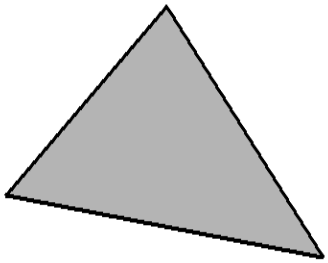	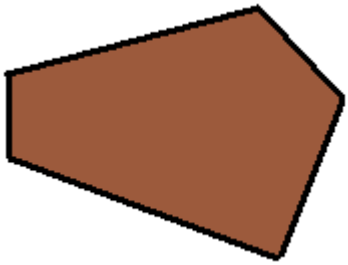	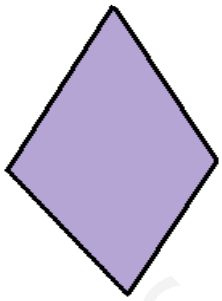
A	B	C
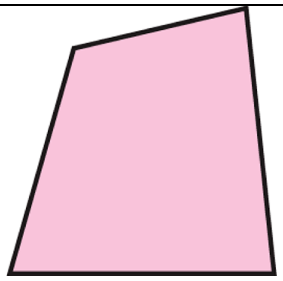	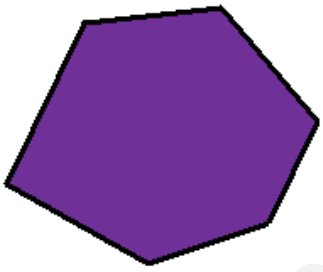	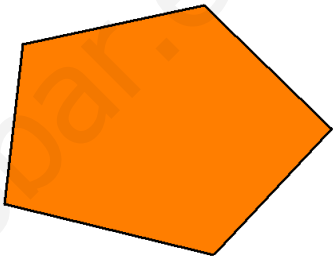
D	E	F
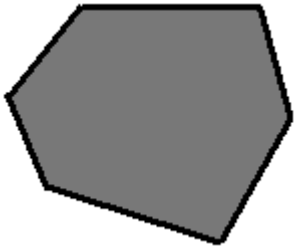	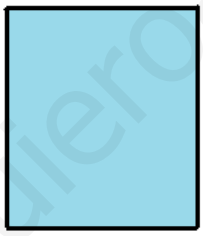	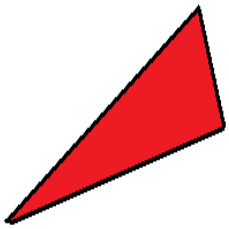
G	H	I

www.yoquieroaprobar.es

FICHA DE REPASO UNIDAD: CUERPOS GEOMÉTRICOS Y POLÍGONOS

1

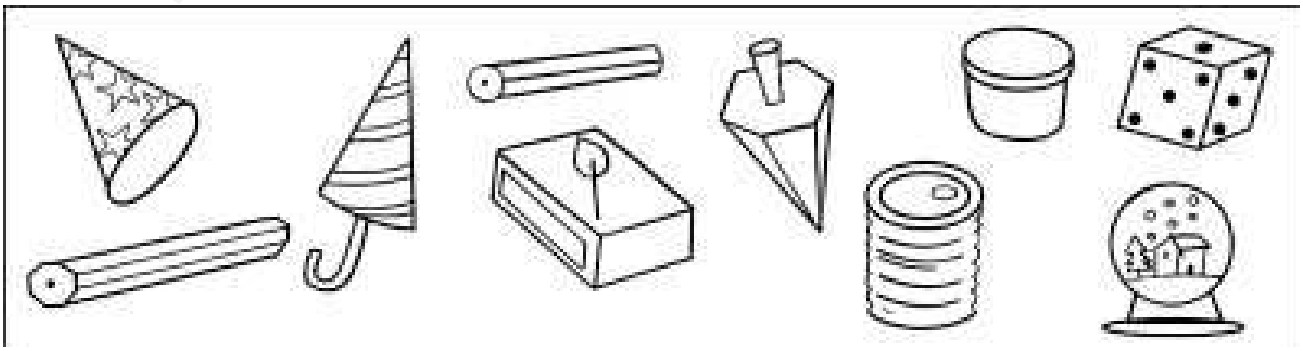

Rodea los objetos con forma de prisma y colorea de rojo los que tienen forma de cilindro:

2 Escribe los nombres de estos cuerpos geométricos:

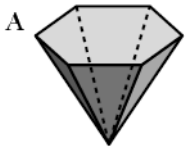

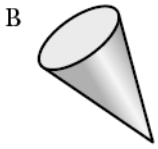

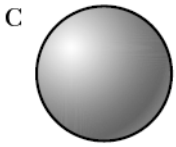

....

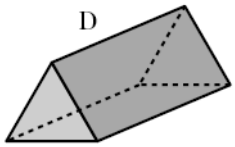

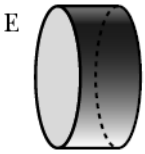

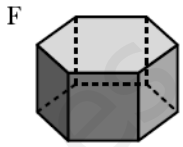

....

3

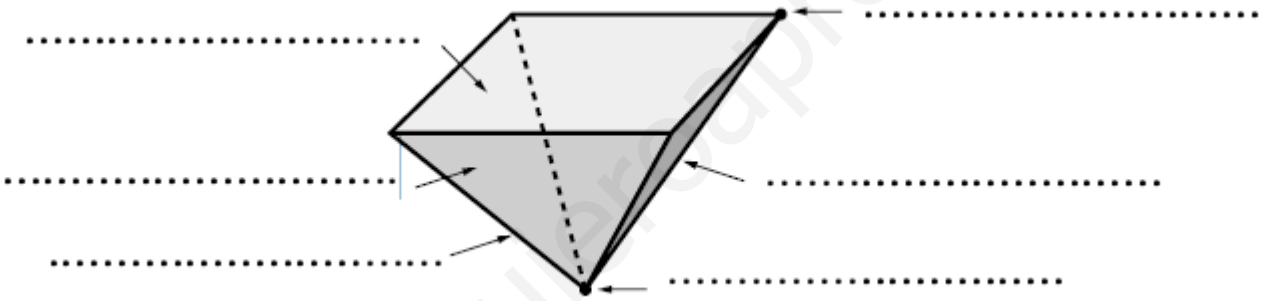

Nombra los elementos que se señalan en la pirámide.

4

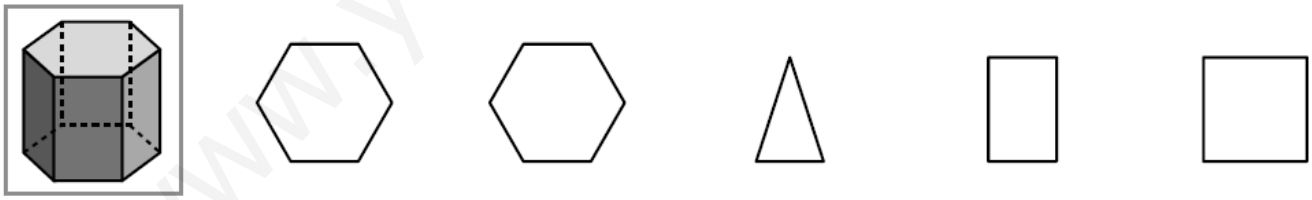

Colorea, entre estas figuras planas, las que coinciden con alguna de las caras del prisma:

5

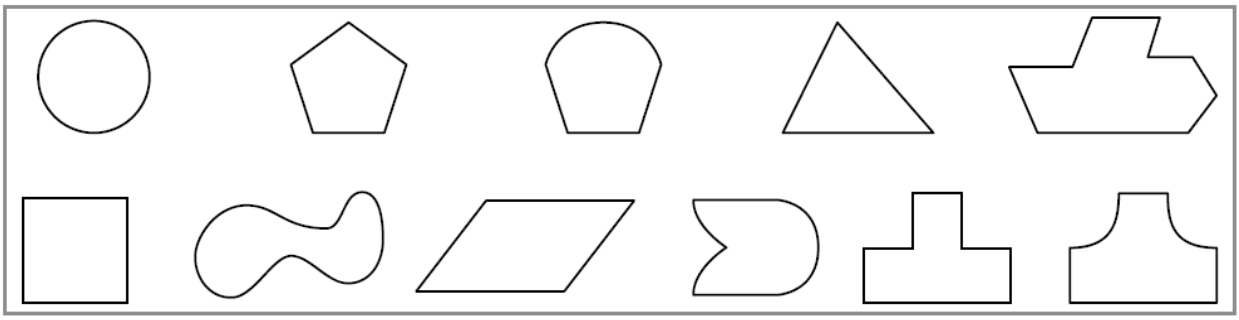

Colorea los polígonos.

www.yoquieroaprobar.es

6

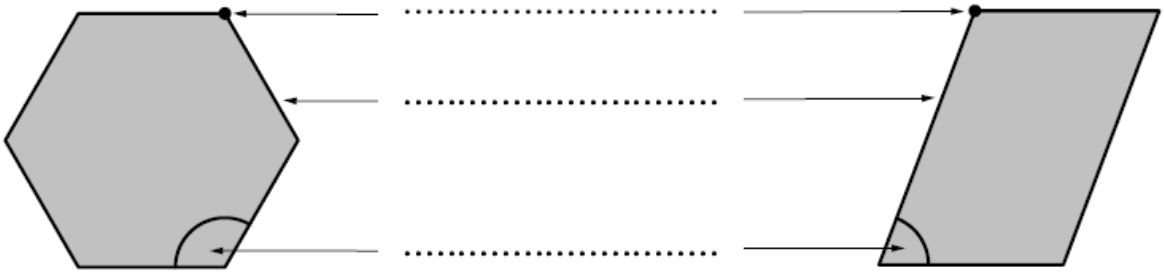

Nombra los elementos que se señalan.

7

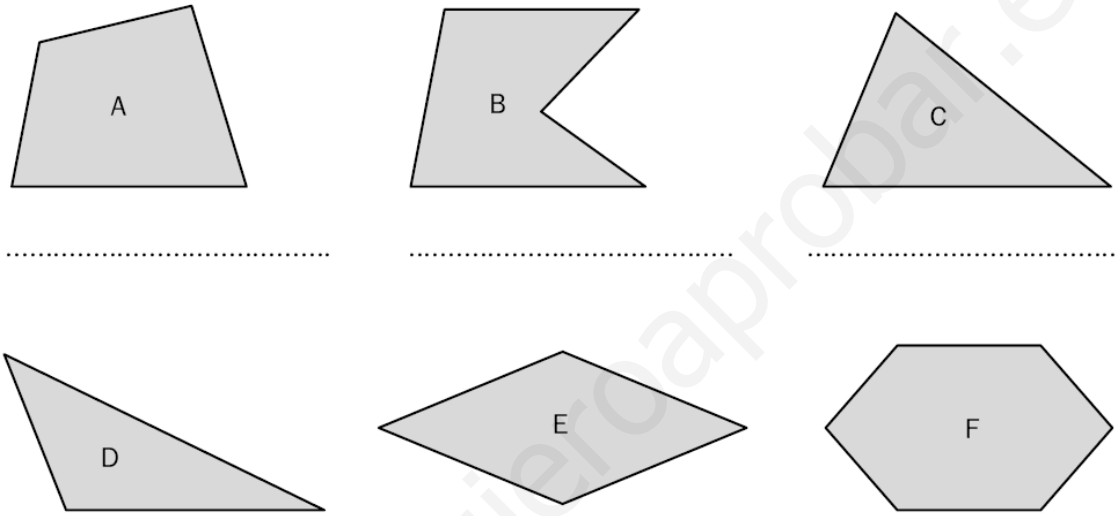

Nombra cada polígono según el número de lados.

8

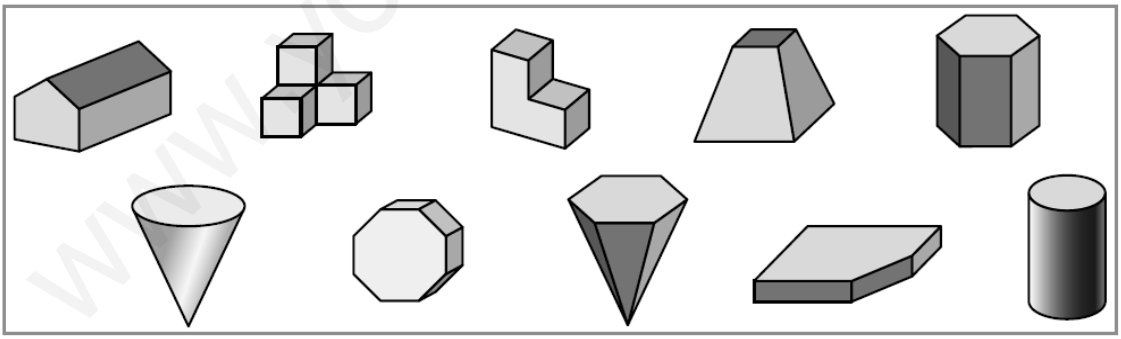

Rodea los prismas.

9

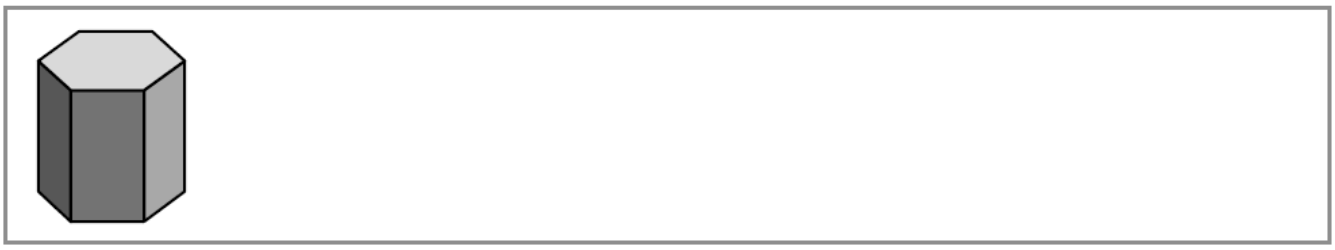

Dibuja las huellas que dejaría este cuerpo al apoyarlo sobre una superficie de plastilina:

www.yoquieroaprobar.es

10

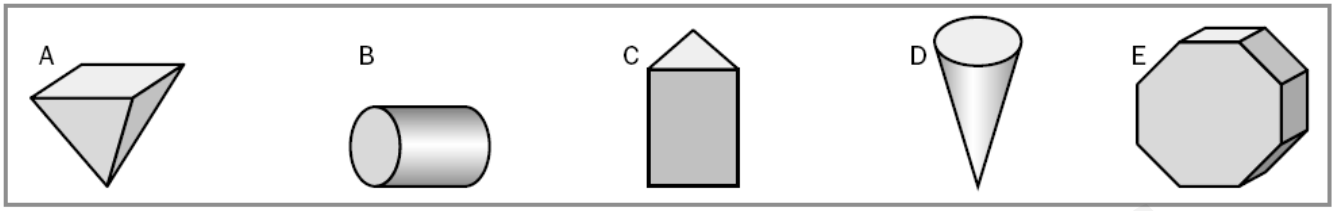

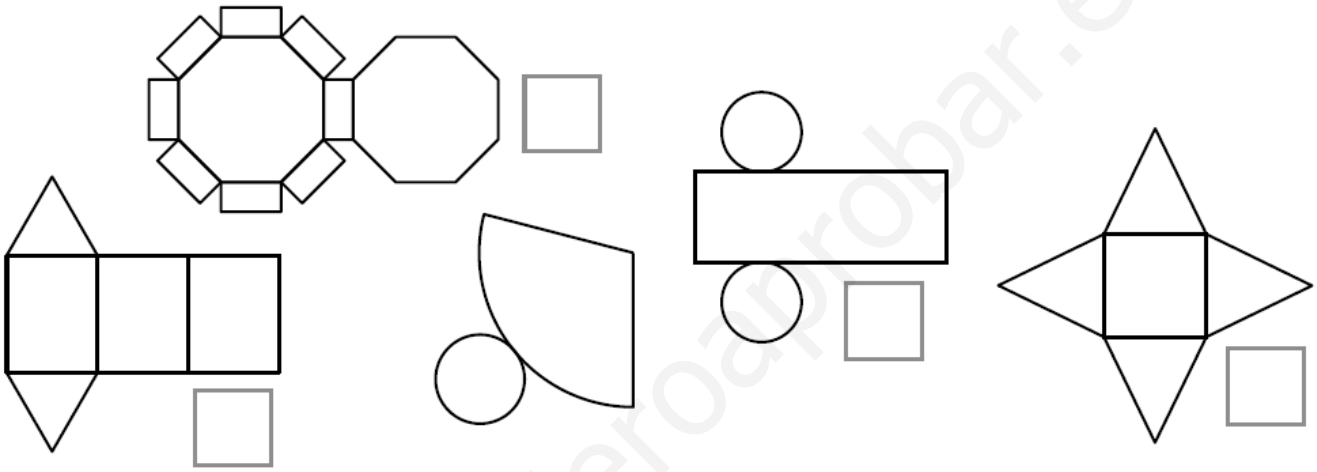

Escribe junto a cada recortable la letra de la figura que le corresponde y colorea, además, del mismo color cada figura y su recortable.

11

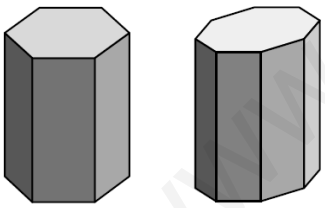

Describe los parecidos y las diferencias.

Parecidos:
.....

.....
.

……

Diferencias:
.....

…….....

……

www.yoquieroaprobar.es

12 Cuenta y completa.

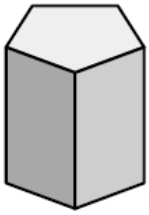

CARAS	
ARISTAS	
VÉRTICES	

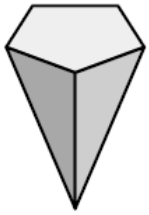

CARAS	
ARISTAS	
VÉRTICES	

13

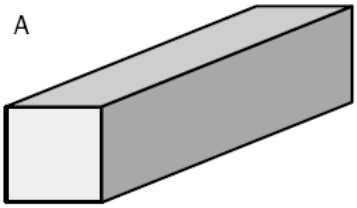

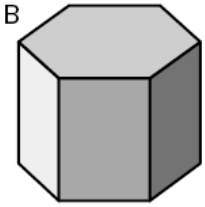

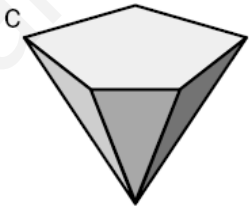

Nombra las caras de cada figura igual que se hace en el ejemplo.

2 cuadrados ....

4 rectángulos ....

14

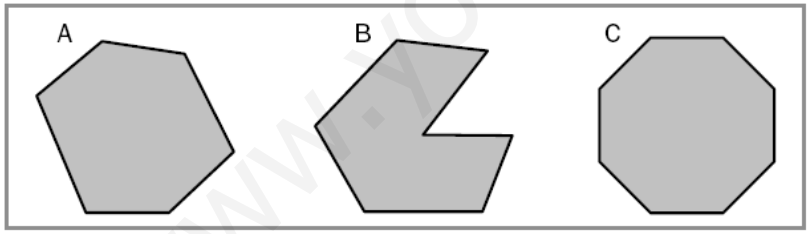

Nombra estos polígonos según el número de lados:

A → .....

B → .....

C → .....

www.yoquieroaprobar.es