Nombre:_____ Fecha: _____

Dibujo técnico

1.

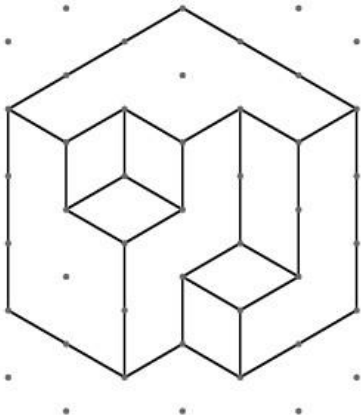

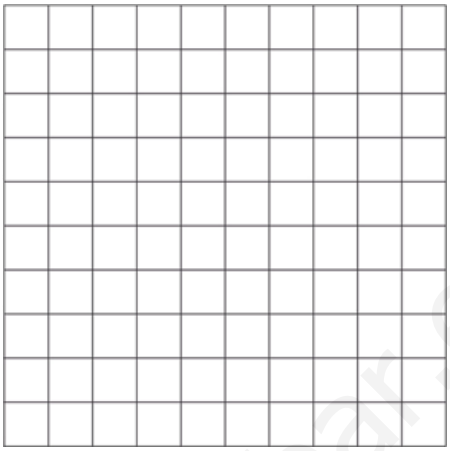

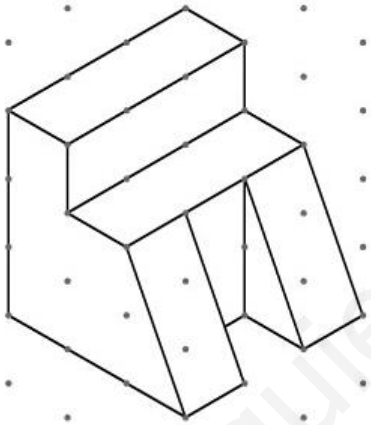

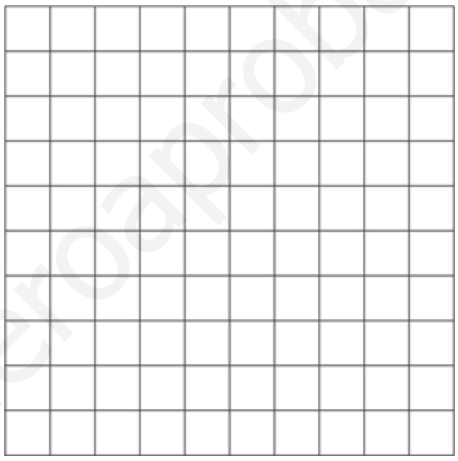

Dibuja las vistas principales de las siguientes figuras. (2)

www.yoquieroaprobar.es

2. ¿Qué escala debes usar para dibujar una motocicleta (2,5 m de longitud y 1,2 m de alta) en un A4? (1)

3. Cuanto mide en la realidad un barco que dibujado a escala E: 1/50 mide 45 cm. (1)

4.

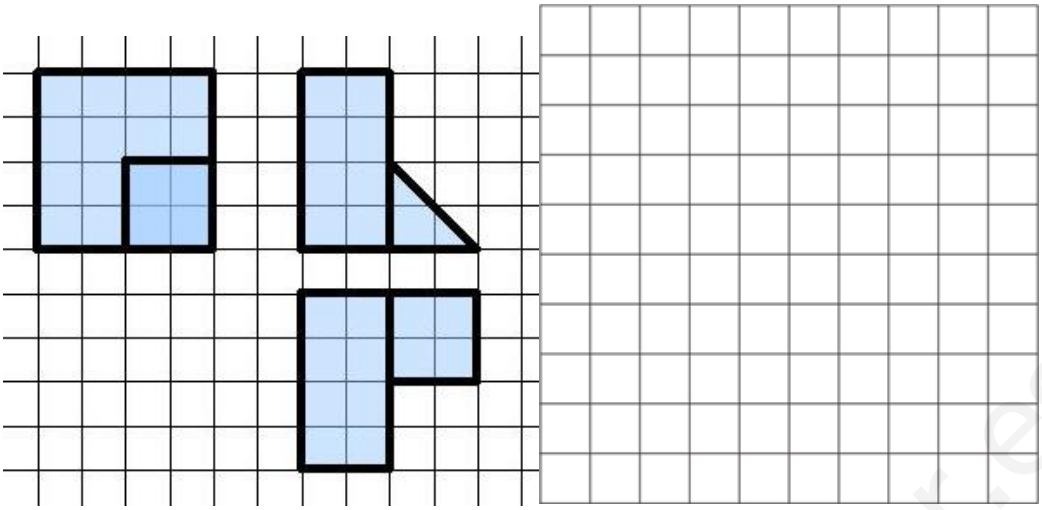

Dibuja la perspectiva caballera de las siguientes vistas. (2)

5.

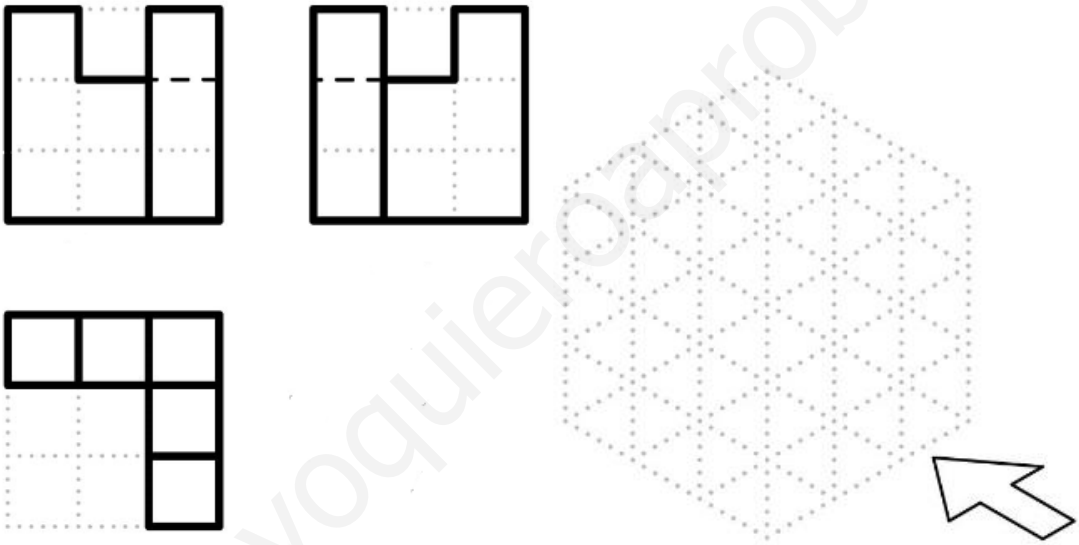

Dibuja la perspectiva isométrica de las siguientes vistas. (2)

6.

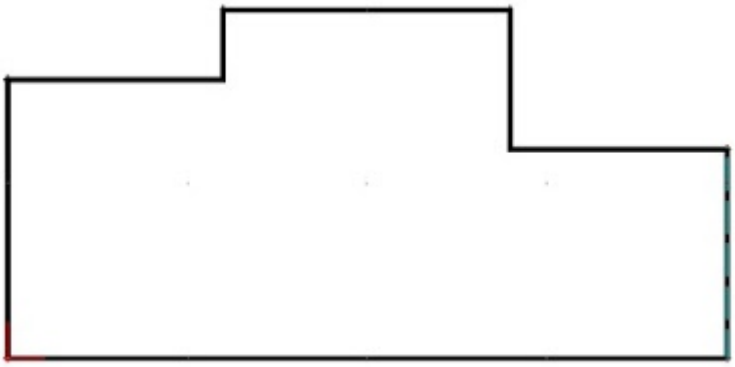

Acota siguiendo las normas de dibujo la siguiente figura (2):

www.yoquieroaprobar.es