Ejercicios de intervalos

1.- Escribe en todas las formas posibles los siguientes intervalos y semirrectas:

a) $\{ x / -2 \leq x < 3\}$
b) Números mayores que –1
c) $(-\infty, -5]$
d) Números mayores o iguales que –7 y menores que 19.
e) Números mayores que 9 y menores que 5.

2.- Completa la siguiente tabla.

	REPRES. GRÁFICA	INTERVALO	DEF. MATEMÁTICA
1	-1 3	[-1,3]	$\{x\in IR/ -1\leq x\leq 3\}$
2	0 2		
3	-2 4		
4		[-2,1)	
5			$\{x\in IR/ 1<x\leq 5\}$
6	-1 ∞		
7			$\{x\in IR/ x<2\}$
8		$(0,\infty)$	
9	-∞ 3		
10		(-1,5)	
11			$\{x\in R/ x\leq 0\}$
12		$[2/3,\infty)$	
13			$\{x\in IR/ -2<x\leq 2\}$
14			$\{x\in IR/ \lvert x\rvert<3\}$
15			$\{x\in IR/ \lvert x\rvert\geq 3\}$
16	2 ∞		

3.- Representa los intervalos en la recta real y exprésalos como inecuaciones:

$A = [-4, 1]$

$B = [-1, 4)$

$C = (2, +\infty)$

4.- Expresa como intervalos los siguientes conjuntos (A, B y C como en el ejercicio 3):

$A \cup B =$

$B \cup C =$

$A \cup C =$

$A \cup B \cup C =$

5.- Representa los intervalos en la recta real y exprésalos como inecuaciones:

$A = (-\infty, 2]$

$B = [1, 5]$

$C = (2, 4]$

6.- Expresa como intervalos los siguientes conjuntos (A, B y C como en el ejercicio 5):

$A \cup B =$

$B \cup C =$

$A \cup C =$

$A \cup B \cup C =$

$A \cap B =$

$B \cap C =$

$A \cap C =$

$A \cap B \cap C =$